ایران توشه

- دانلود نمونه سوالات امتحانی
- دانلود گام به گام
- دانلود آزمون گاج و قلم چی و سنجش
- دانلود فیلم و مقاله انگیزشی
- کنکور و مشاوره

IranTooshe.Ir

@irantooshe

IranTooshe

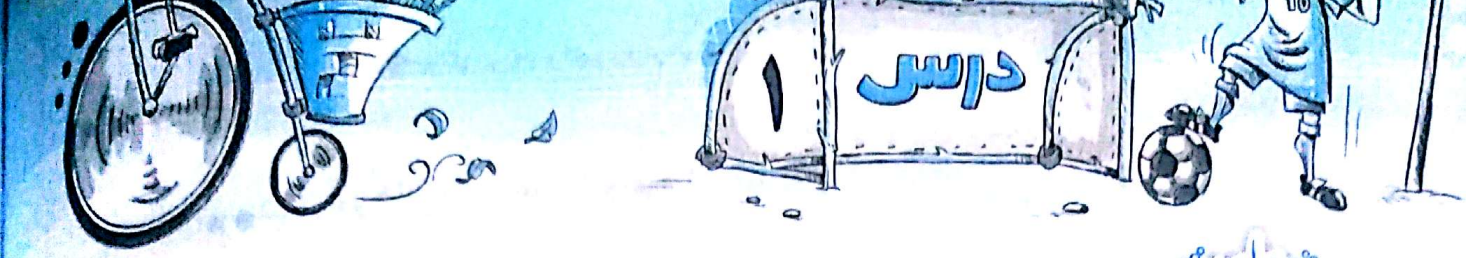

پرسش‌های متن

۱. هر گفت‌وگو چند طرف دارد؟ نام ببرید و توضیح دهید.

۲. وقتی کسی با ما صحبت می‌کند، باید به چه نکاتی توجّه کنیم؟

۳. در هنگام صحبت کردن با دیگران، لازم است به چه مواردی توجّه کنیم؟

۴. حریم شخصی یعنی چه؟

۵. ارتباط غیرکلامی را تعریف کنید.

۶. مهم‌ترین راه ارتباط انسان‌ها با یکدیگر است.

پاسخ‌ها

۱) گوینده؛ یعنی کسی که صحبت می‌کند.

۲) شنونده؛ یعنی کسی که گوش می‌دهد.

به حرف‌های او دقّت و توجه کنیم.

کلام گوینده را قطع نکنیم.

به گوینده نگاه کنیم.

گاهی با تکان دادن سر یا سؤال کردن، گوینده را تشویق کنیم که به صحبت خود ادامه دهد.

به شنونده نگاه کنیم.

با صدای مناسب صحبت کنیم.

منظور خود را روشن و واضح بیان کنیم.

زمانی مناسب را برای حرف زدن با دیگران انتخاب کنیم.

از کلمات مؤدبانه استفاده کنیم.

حریم شخصی هر فرد محدوده‌ای است که هیچ‌کس نباید بدون اجازه و رضایت او وارد آن شود.

ما در حین گفت‌وگو بعضی از چیزها را بدون صحبت کردن و با حرکات سر و صورت به دیگران منتقل می‌کنیم. به این نوع ارتباط، ارتباط غیرکلامی می‌گویند.

ایران توشه
توشه ای برای موفقیت

Scanned by CamScanner

فعالیت

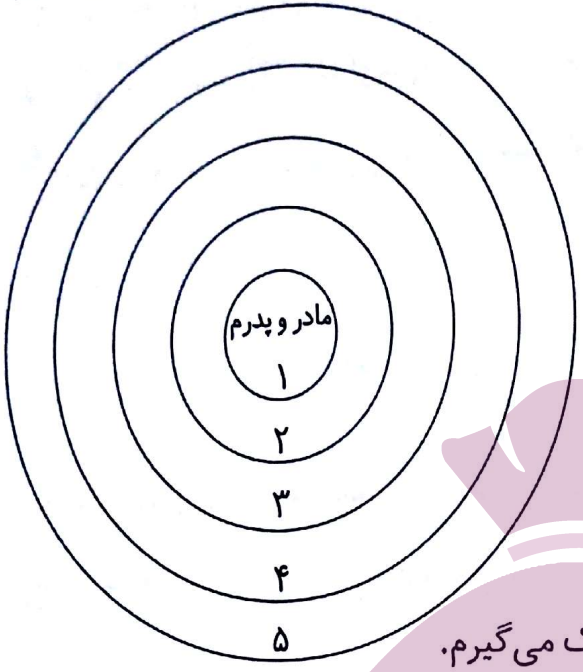

۱ با راهنمایی معلّم، نام افرادی را که با آن‌ها ارتباط دارید به ترتیب اهمیّت بنویسید. سپس بگویید چرا هریک از این روابط برای شما اهمیّت دارد.

چرا این ارتباط برای من مهم است؟

۱- مادر و پدر:

چون آن‌ها را دوست دارم و در تمام مراحل زندگی خود افکار، احساسات و خواسته‌های خود را با آن‌ها در میان می‌گذارم.

۲- خواهر و برادر:

چون با آن‌ها بازی می‌کنم و در کارهای خود از آن‌ها کمک می‌گیرم.

۳- پدربزرگ و مادربزرگ:

چون خیلی مهربان هستند و تجربه‌های خود را در اختیار ما می‌گذارند.

۴- عمه، خاله، عمو و دایی:

چون آن‌ها از آشنایان نزدیک پدر و مادرم هستند و همیشه در شادی‌ها و غم‌ها شریک ما هستند و با رفت‌و آمد با آنها ارتباط برقرار کرده و احساس تنهایی نمی‌کنم.

۵- دوستان:

چون آن‌ها هم‌بازی من هستند و می‌توانم با آن‌ها در رابطه با موضوعات مختلف صحبت و همفکری کنم.

مطالعات اجتماعی

فعالیت

۲ برای هریک از موقعیت‌های زیر، جمله‌ای مؤدّبانه و محترمانه بنویسید.

فهیمه روی پیشخوان کتابخانه مجلّه‌ای را می‌بیند. دوست دارد آن را بردارد و ورق بزند. پس به خانم کتابدار می‌گوید: خانم کتابدار عزیز ممکن است اجازه دهید من از مجلّه‌ی روی میز استفاده کنم؟

رضا دارد با عمویش صحبت می‌کند. ناگهان تلفن زنگ می‌زند. رضا می‌خواهد به تلفن جواب بدهد. پس به عمویش می‌گوید: عمو جان ببخشید صحبت شما را قطع می‌کنم، با اجازه‌ی شما تلفن را جواب می‌دهم.

ایران توشه
Scanned by CamScanner

امین در اتوبوس نشسته است که پیرمردی وارد می‌شود. او از روی صندلی بلند می‌شود و جای خود را به پیرمرد می‌دهد. پیرمرد از او تشکّر می‌کند. امین در جواب می‌گوید: خواهش می‌کنم پدر جان، بفرمایید.

زنگ تفریح است. آزاده در حیاط مدرسه دارد به طرف دوستش می‌دود که ناگهان تنه‌اش به یکی از دانش‌آموزان کلاس دوم برخورد می‌کند. به او می‌گوید: دوست عزیز معذرت می‌خواهم، حواسم نبود!

۳ در هر یک از موقعیت‌های زیر، کدام اصل گفت‌وگو رعایت نمی‌شود؟ جای خالی را پر کنید.

حفظ حریم شخصی	انتخاب زمان مناسب گفت‌وگو
دقّت و توجّه به سخنان	قطع نکردن حرف گوینده

* ناهید از موضوعی ناراحت است و با دوستش صحبت می‌کند.

دوستش مدام کتابش را ورق می‌زند و به آن نگاه می‌کند.

دقّت و توجّه به سخنان

* پدر مرتضیٰ مشغول تعمیر اتومبیلش است.

امّا مرتضیٰ دارد ماجرای بازی فوتبال با بچّه‌ها را برای او تعریف می‌کند.

انتخاب زمان مناسب گفت‌وگو

* معلّم سؤالی طرح کرده و سوسن در حال پاسخ دادن به آن است.

یکی از دانش‌آموزان مرتّباً بدون اجازه گرفتن، پاسخ‌های صحیح را بیان می‌کند.

قطع نکردن حرف گوینده

* حسن از هم‌کلاسی‌اش سؤال می‌کند: آیا پدرت به تو به اندازه‌ی برادر بزرگت پول توجیبی می‌دهد؟

حفظ حریم شخصی

ایران توشه
توشه ای برای موفقیت

صفحه‌ی ۵ کتاب درسی

فعالیّت

۱ شماره‌گذاری کنید.

۱- ترس ۲- خجالت ۳- شادی ۴- تعجّب ۵- اندوه ۶- اخم ۷- عصبانیت

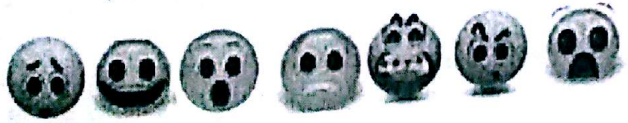

Scanned by CamScanner

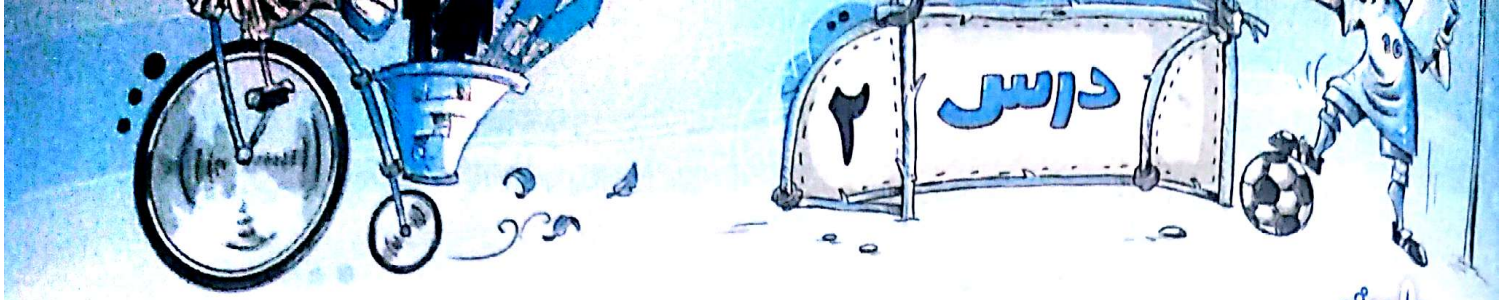

پرسش‌های متن

۱. احساسات خوشایند و ناخوشایند چه تأثیری در ما دارند؟

۲. احساس شادی چطور در ما ایجاد می‌شود؟

۳. ما در چه مواقعی احساس نارحتی و اندوه می‌کنیم؟

۴. چه راه‌هایی برای برطرف کردن احساس غم وجود دارد؟

پاسخ‌ها

احساسات خوشایند در ما تأثیر خوبی می‌گذارند و ما آن‌ها را دوست داریم. امّا احساسات ناخوشایند را دوست نداریم و می‌خواهیم از آن‌ها دور باشیم.

شادی احساسی است که هم خود ما می‌توانیم آن را در خودمان به‌وجود بیاوریم و هم دیگران می‌توانند با انجام دادن کارهایی این احساس را در ما ایجاد کنند.

گاهی رفتارهای دیگران ما را اندوهگین می‌کند و گاهی نیز خود ما با کارهایی که انجام می‌دهیم باعث ناراحتی خودمان می‌شویم.

وقتی دچار غم و اندوه می‌شویم:

- دعا کنیم و از خداوند بزرگ برای برطرف شدن اندوهمان کمک بگیریم.
- به خودمان دلداری بدهیم؛ به خود بگوییم که احساس غم طبیعی است امّا همیشگی نیست و من می‌توانم باز هم شاد باشم.
- درباره‌ی علّت اندوه خود فکر کنیم و راهی برای برطرف کردن آن پیدا کنیم.
- از بزرگ‌ترها (پدر و مادر، معلّم، مشاور مدرسه، پدربزرگ و ...) کمک بگیریم و با آن‌ها صحبت و مشورت کنیم.

ایران توشه
توشه ای برای موفقیت
Scanned by CamScanner

- درباره‌ی احساس اندوه خود بنویسیم یا نقّاشی کنیم.
- با انجام دادن کارهای شاد و سرگرم کننده یا کمک به دیگران، کم‌تر به ناراحتی خود فکر کنیم.

۵. چند نوع ترس داریم؟ نام ببرید.

دو نوع: ترس بجا و ترس نابجا

۶. ترس بجا، چه‌نوع ترسی می‌باشد؟ چند مورد نام ببرید.

ترس احساسی طبیعی و عادی است که در انسان و دیگر جانوران وجود دارد. خداوند این نوع ترس را برای مقابله با خطر در وجود جانداران قرار داده است. مانند ترس از حیوانات درنده و موذی، ترس از بلندی و ترس از صداهای وحشتناک و مهیب

۷. چند نمونه «ترس نابجا» نام ببرید.

ترس از تاریکی اتاق یا خانه، ترس از امتحان، ترس از موجودات خیالی مثل غول و هیولا، ترس از آمپول و رفتن به دندانپزشکی و ترسِ از دست دادن نزدیکان

۸. با ترس‌هایمان چگونه برخورد کنیم؟

ابتدا چیزی را که از آن می‌ترسیم و همچنین درجه یا میزان ترس خود را مشخّص کنیم. بعد با خود فکر کنیم که آیا ترسمان، بجا است یا نه، و علّت آن چیست.

سپس با بزرگ‌ترها (پدر و مادر، معلّم، مشاور مدرسه و ...) درباره‌ی ترس خود مشورت کنیم و از آن‌ها کمک بگیریم.

ممکن است نتوانیم ترس خود را یکباره از بین ببریم، بلکه باید کم‌کم و به مرور زمان با پدیده‌ای که ما را می‌ترساند، روبه‌رو شویم تا ترسمان بریزد.

در موقع روبه‌رو شدن با چیزی که ما را می‌ترساند، از نام و یاد خدا کمک بگیریم.

درباره‌ی ترس خودمان با دیگران صحبت کنیم یا چیزی را که از آن می‌ترسیم، نقّاشی کنیم.

ایران توشه
توشه ای برای موفقیت

Scanned by CamScanner

فعالیت

۱ هر یک از موقعیت‌های زیر چه احساسی را در شما به‌وجود می‌آورد؟

الف- دوست صمیمی‌تان می‌خواهد از محلّه‌ی شما برود و در جای دیگری زندگی کند.(ناراحتی)

ب- در حال تماشای فیلم مورد علاقه‌تان هستید که برادرتان شبکه را عوض می‌کند.(ناراحتی)

پ- در حال رفتن به خانه هستید. در یک کوچه‌ی خلوت ناگهان صدای انفجار ترقّه به گوشتان می‌خورد.(ترس)

ت- معلّم به‌خاطر تلاش‌هایتان به شما، جایزه‌ی خوبی داده است.(شادی)

فعالیت

۲ فکر کنید و جدول را کامل کنید.

چیزهایی که دیدن آن‌ها مرا شاد می‌کند.	مثال: دیدن برنامه‌ی کودک دیدن پدر و مادرم دیدن پرواز پرندگان در آسمان دیدن دوستان خود در پارک و بوستان
چیزهایی که شنیدن آن‌ها مرا شاد می‌کند.	مثال: شنیدن صدای پدر و مادرم شنیدن موزیک مورد علاقه‌ام شنیدن صدای امواج دریا
کارهایی که انجام دادن آن‌ها مرا شاد می‌کند.	مثال: انجام دادن تکالیف مدرسه‌ام کمک کردن در کارها به پدر و مادرم ورزش کردن و کتاب خواندن
موضوعاتی که وقتی به آن‌ها فکر می‌کنم، شاد می‌شوم.	مثال: سلامتی پدر و مادرم بازی کردن گردش و تفریح با دوستان و خانواده تماشای کارتون‌های مورد علاقه ام

ایران توشه
توشه ای برای موفقیت

Scanned by CamScanner

فعالیّت

۶ **الف- در هر یک از موقعیت‌های زیر اگر افراد نترسند، چه اتّفاقاتی ممکن است بیفتد؟ توضیح دهید.**

- کودکی دستش را در لانه‌ی زنبور فرو ببرد و نترسد.

زنبور دست او را نیش می‌زند و ممکن است جانش را به خطر بیندازد.

- حمید بخواهد با تشویق دوستش از یک جای بلند بپرد و نترسد.

ممکن است در اثر پریدن دست و پایش بشکند یا باعث مرگش شود.

- فردی از دویدن به وسط خیابان یا ایستادن روی ریل راه‌آهن نترسد.

ممکن است تصادف اتفاق بیفتد و اتومبیل یا قطار به آن فرد برخورد کند و موجب مرگش شود.

- دانش‌آموزی در خیابان به حرف فرد غریبه‌ای گوش بدهد و همراه او برود.

ممکن است آن فرد غریبه او را با خود به جای خطرناکی ببرد و اتفّاقات ناگواری برای او بیفتد.

ب- آیا در موقعیت‌های بالا، ترس بجا است؟ چرا؟

بله چون اگر نترسد، جانش به خطر می‌افتد.

پ- به نظر شما، آیا کسی که ترس بجا دارد، ترسوست؟ چرا؟

خیر، چون او احتیاط می‌کند و با این کار، سلامت و جان خود را به خطر نمی‌اندازد.

ایران توشه
توشه ای برای موفقیت

Scanned by CamScanner

پاسخ‌ها

پرسش‌های من

۱. وقتی کسی غمگین است، چه کارهایی می‌توانیم برای او انجام دهیم؟

۱- دوستانه کنار او بنشینیم.

۲- از او در مورد احساسی که دارد، سؤال کنیم.

۳- به حرف‌های او خوب گوش دهیم و به او نشان دهیم که احساس او برای ما مهم است و او را می‌فهمیم.

۴- از او بپرسیم که آیا می‌توانیم برایش کاری انجام دهیم.

۲. همدلی یعنی چه؟

همدلی یعنی این‌که فرد بتواند احساسات، رفتار و شرایط دیگران را درک کند و خودش را به جای او بگذارد.

۳. جمعیّت هلال احمر چگونه و در چه مواقعی به مردم کمک می‌کند؟

در حوادثی مانند سیل، زلزله و تصادف‌های رانندگی به مردمی که خانه و وسایل خود را از دست داده‌اند یا مجروح شده‌اند، کمک می‌کند و به آن‌ها غذا، لباس و دارو می‌رساند.

۴. وظیفه‌ی سازمان انتقال خون چیست؟

گرفتن خون از داوطلبان و انتقال آن به درمانگاه‌ها و بیمارستان‌ها

فعالیت

۱ موقعیت‌های زیر را بخوانید و بگویید در هر موقعیت چه کارهایی می‌توانیم انجام دهیم تا دیگری احساس بهتری پیدا کند.

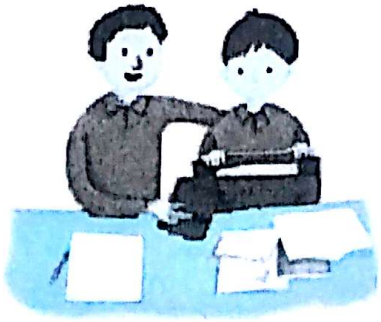

زنگ نقاشی است و دوست شما بسته‌ی مدادرنگی بسیار باارزشی را که دیشب خریده، گم کرده است.

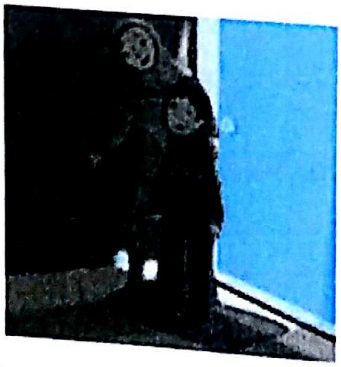

برادر کوچک شما از تاریکی می‌ترسد و گریه می‌کند.

ایران توشه
توشه ای برای موفقیت
Scanned by CamScanner

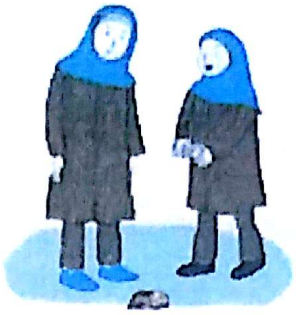

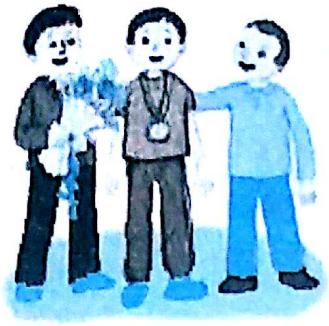

زنگ تفریح است و بچّه‌ها در حال خوردن خوراکی‌هایشان هستند. خوراکی یکی از هم کلاسی‌ها قبل از اینکه شروع به خوردن کند، روی زمین می‌افتد و دیگر قابل خوردن نیست.

یکی از هم‌کلاسی‌های شما در مسابقه‌ی ورزشی مقام اوّل را به دست آورده است.

– زنگ نقّاشی است و دوست شما بسته‌ی مدادرنگی بسیار باارزشی را که دیشب خریده، گم کرده است.

با او صحبت می‌کنیم تا آرام شود سپس با آرامش به‌دنبال بسته‌ی مدادرنگی می‌گردیم.

– برادر کوچک شما از تاریکی می‌ترسد و گریه می‌کند.

با او همراه شویم و به اتاق تاریک او می‌رویم تا از نزدیک اتاق را ببینند.

– زنگ تفریح است و بچّه‌ها در حال خوردن خوراکی‌هایشان هستند. خوراکی یکی از هم‌کلاسی‌ها قبل از اینکه شروع به خوردن کند، روی زمین می‌افتد و دیگر قابل خوردن نیست.

خوراکی خود را با او تقسیم کرده و با هم می‌خوریم.

– یکی از هم‌کلاسی‌های شما در مسابقه‌ی ورزشی مقام اوّل را به‌دست آورده است.

با دادن یک دسته گل به او تبریک می‌گوییم و برای او آرزوی موفقیّت در مراحل بعدی می‌کنیم.

ایران توشه
توشه ای برای موفقیت

Scanned by CamScanner

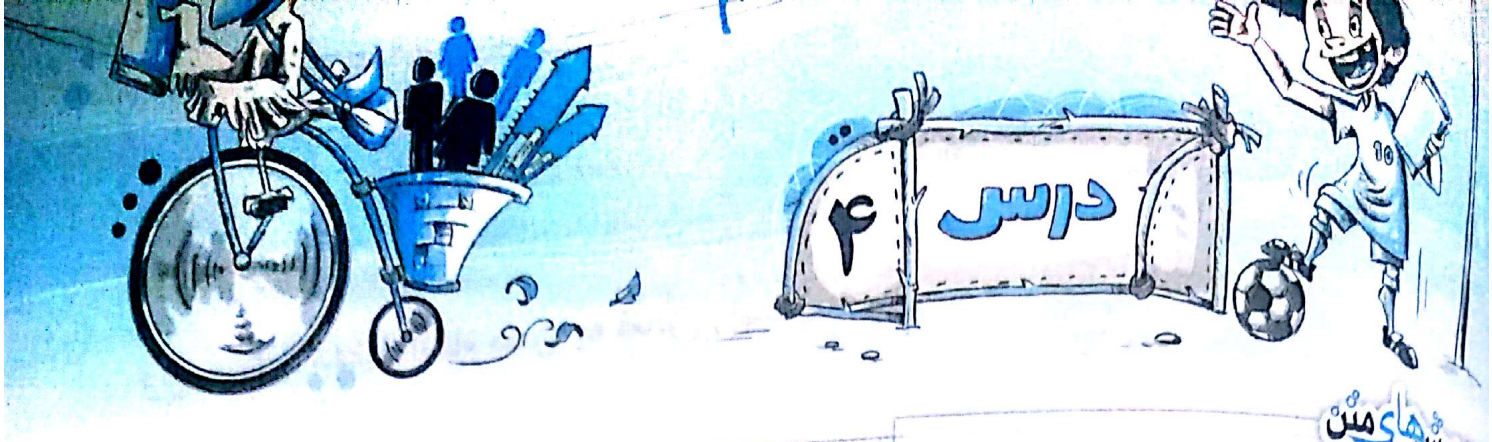

پرسش‌های متن

۱. گروه را تعریف کنید.

۲. اعضای یک گروه در چه مواردی با هم مشورت می‌کنند؟

۳. برای اینکه در گروه عضو مؤثری باشیم، چه کارهایی باید انجام دهیم؟

۴. همفکری و مشورت چه فایده‌ای دارد؟

۵. «شورا» یعنی چه؟

۶. هدف از تشکیل شورای دانش‌آموزی چیست؟

۷. انتخابات شوراهای دانش‌آموزی در نیمه‌ی اوّل هر سال در مدارس ایران برگزار می‌گردد.

پاسخ‌ها

گروه از تعدادی افراد تشکیل می‌شود که فعّالیّت‌های مشترکی دارند و برای رسیدن به هدفی مشترک با هم ارتباط برقرار می‌کنند.

در تصمیم‌گیری‌ها، وضع مقرّرات و قوانین برای فعّالیّت‌ها و تقسیم کار بین خودشان

۱- وظایف خود را بشناسیم و به‌خوبی انجام دهیم.

۲- باهم مهربان و همدل باشیم و به یک‌دیگر کمک کنیم.

۳- نظم و مقرّرات را رعایت کنیم.

۴- به یکدیگر احترام بگذاریم و در انجام کارها مشورت و همفکری کنیم.

باعث می‌شود که ما بتوانیم از افکار و نظرات دیگران استفاده کنیم.

یعنی گروهی از افراد که برای انجام دادن کاری با یکدیگر مشورت می‌کنند.

این است که مسئولان مدرسه از نظرات و نیازهای دانش‌آموزان درباره‌ی مسائل درسی و امور مربوط به مدرسه آگاه شوند و در کارهای مدرسه از مشارکت آنان استفاده کنند.

آبان ماه

ایران توشه
توشه ای برای موفقیت
Scanned by CamScanner

صفحه‌ی ۱۴ کتاب درسی

فعالیّت

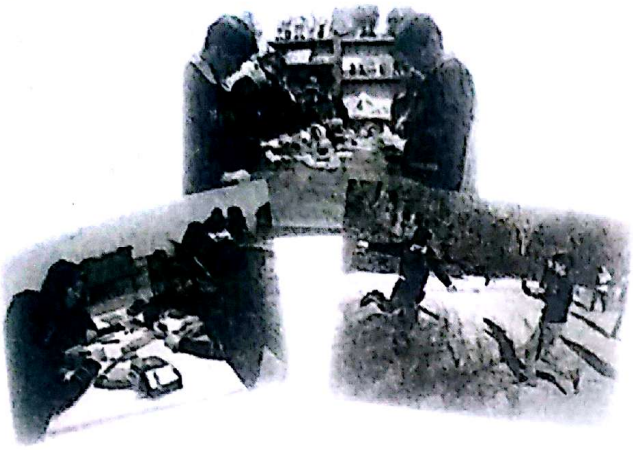

گفت‌وگو کنید

۱ هر گروه مشغول انجام دادن چه فعّالیّتی است؟

آزمایش کردن / فوتبال بازی کردن / ساختن کاردستی

۲ به نظر شما، افراد هریک از این گروه‌ها چه هدف مشترکی دارند؟ تلاش و همکاری برای رسیدن به موفّقیّت

صفحه‌ی ۱۵ کتاب درسی

فعالیّت

۱ کدام‌یک از موارد زیر، «گروه» نیستند؟ چرا؟

- دانش‌آموزانی که به یک اردو می‌روند.

- افرادی که در یک فروشگاه بزرگ مشغول خریدند.

گروه نیستند، چون هدف مشترکی ندارند و هرکدام نیاز خاص خود را دارند.

- بیمارانی که در مطلب یک پزشک منتظر نشسته‌اند.

گروه نیستند، چون هدف مشترکی ندارند و باهم مشورت و هم‌فکری نمی‌کنند.

- دانش‌آموزانی که یک روزنامه‌ی دیواری تهیه می‌کنند.

صفحه‌ی ۱۷ کتاب درسی

فعالیّت

۳ الف) به نظر شما، نماینده‌ی دانش‌آموزان در شورای دانش‌آموزی چه خصوصیاتی باید داشته باشد؟

۱- نسبت به مسائل درسی و امور مدرسه آگاه باشد.

۲- به نظرات دیگران احترام بگذارد و در کارها مشورت کند.

۳- در کارهای مدرسه از مشارکت دیگران استفاده کند.

۴- عادل و صادق باشد.

ب) انتظارات شما از نماینده و شورا چیست؟

۱- مشکلات و مسائل دانش‌آموزان و مدرسه را درشورا مطرح کند.

۲- برای رفع مشکلات از همفکری دیگران استفاده کند و پی‌گیر حلّ مسائل باشد.

ایران توشه
توشه ای برای موفقیت
Scanned by CamScanner

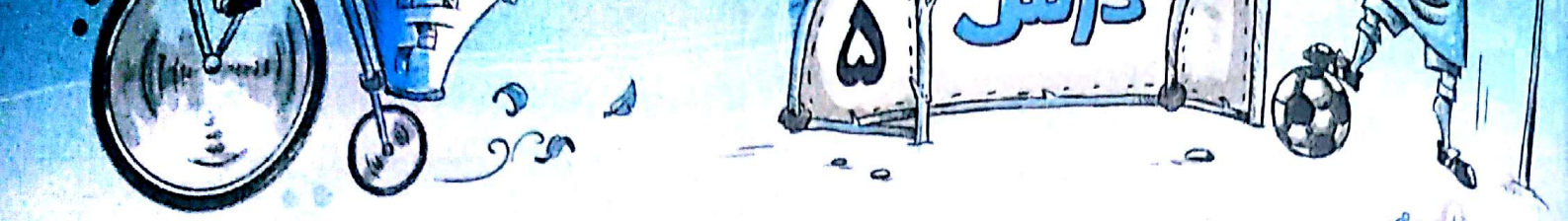

پرسش‌های متن

پرسش	پاسخ‌ها
۱. جمعیّت را تعریف کنید.	به مجموعه‌ی افرادی که در یک‌جا زندگی می‌کنند، جمعیّت می‌گویند.
۲. جمعیّت چگونه افزایش می‌یابد؟	اگر تعداد افرادی که متولّد می‌شوند از تعداد افرادی که می‌میرند بیش‌تر باشد، جمعیّت افزایش می‌یابد.
۳. در حال حاضر، جمعیّت کشور ما چند نفر است؟	بیش از ۷۵ میلیون نفر
۴. چرا ناحیه‌ی کناره‌ی دریای خزر با وجود وسعت کم، جمعیّت زیادی را در خود جای داده است؟	چون در این ناحیه آب و هوای مساعد، باران کافی و خاک حاصل‌خیز موجب رونق کشاورزی شده است.
۵. پرجمعیّت‌ترین جای کشور کجاست؟	تهران و اطراف آن
۶. چرا تهران جمعیّت زیادی را در خود جای داده است؟	به دلیل پایتخت بودن و وجود اداره‌ها، دانشگاه‌ها و کارخانه‌ها
۷. چرا نواحی داخلی ایران بسیار کم‌جمعیت یا خالی از جمعیّت است؟	به دلیل بارندگی کم، زمین‌های شور و خاک نامناسب
۸. چرا در نواحی کوهپایه‌ای رشته‌کوه‌های البرز و زاگرس و کوه‌های آذربایجان و خراسان تعداد زیادی شهر و روستای پرجمعیّت به‌وجود آمده است؟	به دلیل آب و هوای معتدل، خاک آبرفتی و وجود معدن‌های مختلف

ایران توشه
توشه ای برای موفقیت
Scanned by CamScanner

۹. مهاجرت یعنی چه؟	یعنی این‌که مردم برای زندگی یا کار از جایی به جای دیگر بروند.
۱۰. دو دلیل افزایش جمعیّت یک مکان را نام ببرید.	۱- تولّد بیش‌تر از مرگ ۲- مهاجرت
۱۱. افزایش جمعیّت در کشور ما چه خوبی‌هایی دارد؟	۱- نیروی بیش‌تر برای کار و پیشرفت کشور ۲- نیروی زیاد برای دفاع از کشور ۳- داشتن خواهر و برادر بیشتر برای داشتن هم‌بازی و کمک به یک‌دیگر
۱۲. چرا در برخی نواحی ایران جمعیّت بیش‌تر و در برخی جمعیت کم‌تر است.	چون آب و هوا و شرایط محیطی در همه جا یکسان نیست و در جاهایی که آب و هوا مساعد، خاک مناسب و باران کافی و وجود داشته باشد جمعیّت بیش‌تر و در مناطقی که بارندگی کم و خاک نامناسب باشد جمعیّت کم‌تر است.

فعالیّت

صفحه‌ی ۲۲ کتاب‌درسی

۱ با مراجعه به نقشه‌ی ایران و نقشه‌ی بالا، از ناحیه‌ی ۲ و ۳ چند شهر مثال بزنید.

ناحیه‌ی ۲: ساری- رامسر- رشت

ناحیه ۳: لرستان- شهرکرد- همدان

۳ هرچه از ناحیه‌ی مرکزی ایران به سمت کوهپایه‌های البرز و زاگرس پیش برویم، تعداد شهرها و روستاها چه تغییری می‌کند؟ چرا؟

تعداد شهرها و روستاها افزایش می‌یابد، چون بارش برف و باران در آن‌جا زیاد است و آب به مقدار کافی وجود دارد. خاک آبرفتی و حاصلخیز و هوا معتدل می‌باشد

ایران توشه
توشه ای برای موفقیت
Scanned by CamScanner

صفحه‌ی ۲۳ کتاب درسی

فعالیت

به تصویر بالا دقّت کنید و پاسخ دهید.

۱) الف) چه عواملی ممکن است موجب شود که مردم یک مکان را ترک کنند و به جای دیگری مهاجرت کنند؟ خشکسالی، کمبود آب، کمبود درآمد و جنگ

ب) چه عواملی باعث می‌شود مردم مهاجر به یک مکان جذب شوند؟

شغل‌های بیش‌تر، درآمد بیش‌تر، فروشگاه‌های بزرگ، بیمارستان مجهّز و دانشگاه

پ) چه عوامل دیگری ممکن است موجب شود که مردم یک منطقه به منطقه‌ی دیگری مهاجرت کنند؟

۱- نبودن امکانات کافی از جمله دانشگاه، بیمارستان، فروشگاه‌های بزرگ و اماکن تفریحی

۲- نبودن شغل کافی

۳- کمبود یا نبود تکنولوژی‌های پیشرفته روز مثل اینترنت

۴- شرایط آب و هوایی نامساعد

۲) اگر جمعیّت سرزمین الف نخواهد به سرزمین ب مهاجرت کند، چه کارها و برنامه‌هایی باید اجرا شود تا در همان‌جا بماند؟ دو پیشنهاد بدهید.

الف) امکانات سرزمین «ب» از جمله دانشگاه، بیمارستان و فروشگاه‌های بزرگ در سرزمین «الف» فراهم شود.

ب) در سرزمین «الف» مشکل کمبود آب و خشکسالی با زدن سد و یا لوله‌کشی آب برطرف شود.

ایران توشه
توشه ای برای موفقیت

Scanned by CamScanner

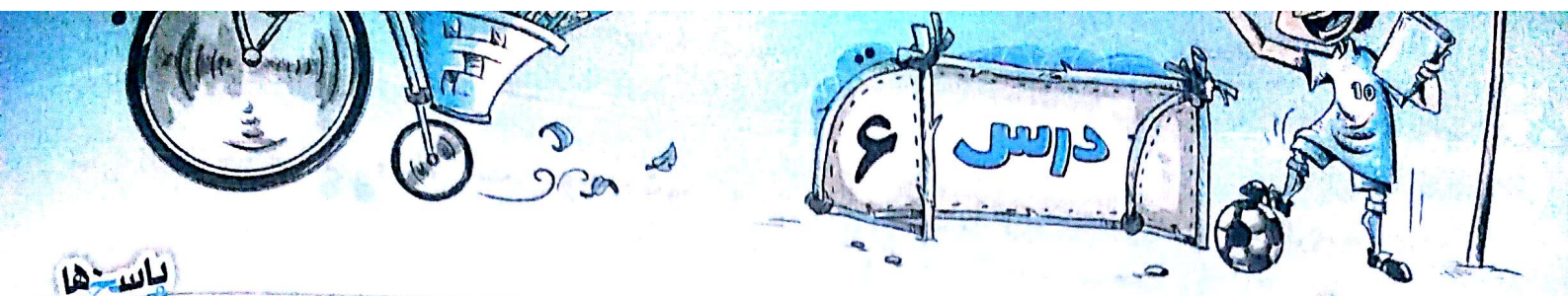

پرسش‌های من

۱. چرا آب دریاها و اقیانوس‌ها برای آشامیدن، شست‌وشو و کشاورزی مناسب نیست؟

۲. انسان آب شیرین مورد نیاز خود را از کجا به‌دست می‌آورد؟

۳. منابع برف و باران در زمین به چند بخش تقسیم می‌شود؟ نام ببرید و توضیح دهید.

۴. قنات چیست؟

۵. چرا میزان تبخیر و آلودگی آب قنات بسیار کم است؟

۶. چشمه چگونه به‌وجود می‌آید؟

۷. بیش‌تر رودهای ایران از کجا سرچشمه می‌گیرند؟

۸. رودهای ایران به کجا می‌ریزند؟

پاسخ‌ها

چون شور است.

از آب حاصل از برف و باران

دو بخش؛ الف) رودها: بخشی از آب حاصل از برف و باران روی زمین جاری می‌شود و رودها را به‌وجود می‌آورد.
ب) آب‌های زیرزمینی: بخشی از آب حاصل از برف و باران به داخل زمین فرو می‌رود و آب‌های زیرزمینی را تشکیل می‌دهد.

یک تونل زیرزمینی است که آب در آن خودبه‌خود از مناطق پرآب به نواحی کم‌آب، جاری می‌شود.

چون از زیر زمین عبور می‌کند.

گاهی در بعضی نواحی، آب‌های زیرزمینی خودبه‌خود به سطح زمین راه پیدا می‌کنند و چشمه را به‌وجود می‌آورند.

از رشته‌کوه‌های بلند البرز و زاگرس یا کوه‌های پراکنده‌ی داخلی

پس از عبور از دشت‌ها، جلگه‌ها، روستاها و شهرها به دریای خزر، خلیج فارس و دریای عمّان یا دریاچه‌های داخلی می‌ریزند.

ایران توشه
توشه ای برای موفقیت
Scanned by CamScanner

۹. چرا بیش‌تر رودهای ایرانی فصلی و موقّتی هستند؟

چون بارندگی در ایران کم است و علاوه‌بر آن بعضی از رودها به‌دلیل عبور از نمک‌زارها شورند و نمی‌توان از آن‌ها استفاده کرد.

۱۰. ویژگی رودهای فصلی و موقّتی چیست؟

در هنگام تابستان و با شروع فصل گرما خشک می‌شوند.

۱۱. رودها چه نقشی در زندگی ما دارند؟

۱- مهم‌ترین منبع آب شیرین هستند.

۲- زیستگاه بسیاری از ماهی‌ها و جانوران آبزی و پرندگان مهاجرند.

۱۲. مردم برای استفاده از آب‌های زیرزمینی ..... یا ..... حفر می‌کنند.

چاه - قنات

۱۳. میزان متوسّط بارندگی سالانه در ایران ..... میلی‌متر است.

کم‌تر از ۲۵۰

۱۴. یکی از راه‌های ذخیره‌ی آب، ..... روی رودهاست.

ساختن سد

۱۵. از انرژی ذخیره شده‌ی آبی که پشت سد جمع می‌شود، به کمک ..... برق تولید می‌کنند.

چرخ‌های آبی (توربین)

۱۶. چه عواملی موجب آلودگی آب می‌شود؟ توضیح دهید.

۱- ریختن سم و کودهای شیمیایی زمین‌های کشاورزی در آب

۲- ورود فاضلاب خانه‌ها به آب

۳-ریختن زباله‌ها در آب

۴- ریختن زباله‌های بیمارستان در آب

۵- وارد شدن زباله‌های صنعتی و نفت کارخانه‌ها در آب

ایران توشه
توشه‌ای برای موفقیت

Scanned by CamScanner

صفحه‌ی ۲۴ کتاب درسی

فعالیّت

۱) **فرض کنید یک روز صبح تا شب در محلّ زندگی‌تان، آب نباشد. چه مشکلاتی برای شما و اعضای خانواده‌تان پیش می‌آید؟ به‌طور گروهی هم‌فکری کنید و فهرست مشکلات را در کلاس بخوانید.** برای پختن غذا، آشامیدن، حمام کردن و نظافت، شست‌وشوی لباس‌ها و ظروف و مواد غذایی دچار مشکل می‌شویم.

۲) **در کتاب مطالعات اجتماعی سال چهارم خواندید که در گذشته‌های دور، مهم‌ترین تمدّن‌ها در کنار رودها به‌وجود آمدند. چرا؟** چون انسان‌ها برای زندگی خود نیاز به آب دارند.

صفحه‌ی ۲۴ کتاب درسی

فعالیّت

۱) **به تصویر صفحه‌ی ۲۵ کتاب درسی توجّه کنید و مراحل تشکیل رود را توضیح دهید.** وقتی باران می‌بارد و یا برف روی کوه‌ها آب می‌شود، این آب روی زمین جاری می‌شود. از جاری شدن این آب‌ها، جویبار به‌وجود می‌آید. این جویبارها در یک‌جا به‌هم می‌پیوندند و از به‌هم پیوستن آن‌ها رود تشکیل می‌شود.

۲) **چرا نواحی کوهستانی برای ما اهمیّت دارند؟**

چون بارش باران و برف در این نواحی زیاد است و آب زیادی از این طریق برای ما فراهم می‌شود.

۳) **کار برگه‌ی شماره‌ی ۴ را در کلاس انجام دهید.**

کاربرگه‌ی شماره‌ی ۴: تشکیل یک رود

۱-

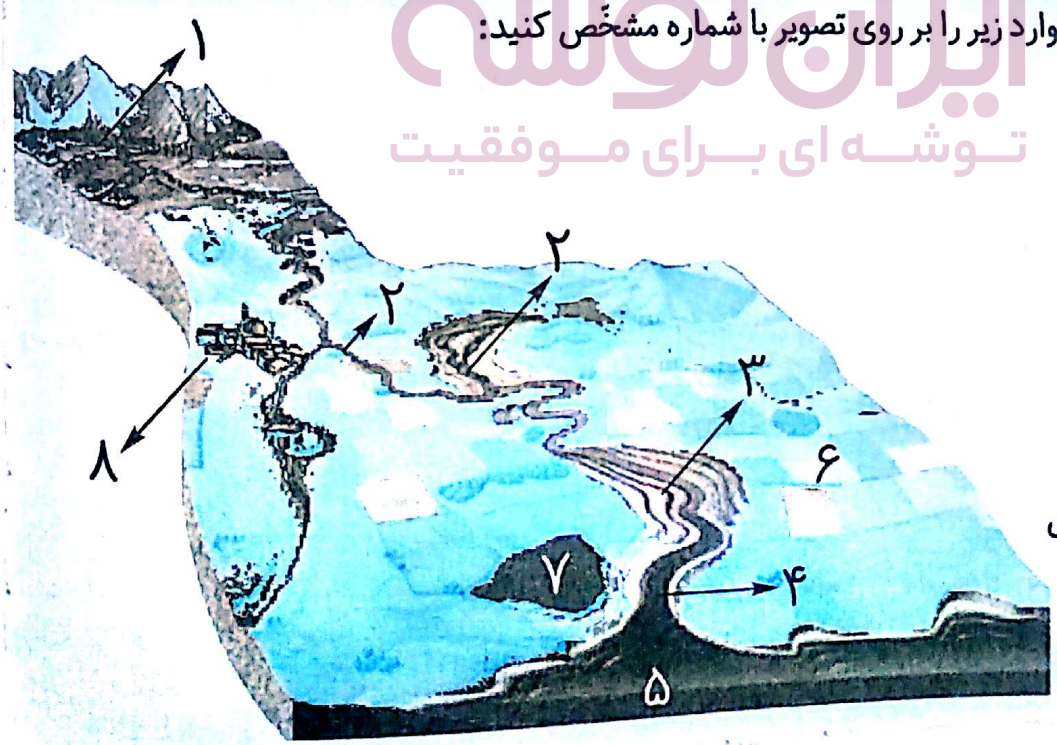

جای هریک از موارد زیر را بر روی تصویر با شماره مشخّص کنید:

۱- سرچشمه‌ی رود

۲- جویبار

۳- رود

۴- دهانه‌ی رود

۵- دریا

۶- زمین‌های زراعی

۷- دریاچه

۸- روستا

ایران توشه
توشه ای برای موفقیت

Scanned by CamScanner

۲- به نظر شما مردم روستا برای استفاده‌ی بهتر از آب چه کارهایی باید انجام دهند؟

۱- از آبیاری قطره‌ای برای آبیاری زمین‌های خود استفاده کنند.

۲- برای مصارف غیرضروری از آب چاه یا قنات استفاده کنند.

۳- از آلوده شدن آب‌ها جلوگیری کنند.

فعالیت صفحه‌ی ۲۶ کتاب‌درسی

نقشه خوانی

با توجّه به نقشه‌ی پراکندگی رودهای ایران به پرسش‌ها پاسخ دهید.

۱) کدام رود به خلیج فارس می‌ریزد؟ اروند رود

۲) کدام رودها به دریاچه‌ی ارومیه می‌ریزند؟ تلخه رود، زرینه رود و سیمینه رود

۳) آبی که مردم شهر تهران مصرف می‌کنند، از کدام رودها تأمین می‌شود؟ جاجرود و رود کرج

۴) سه رود را که به دریای خزر می‌ریزند، نام ببرید. سفید رود، رود چالوس و رود گرگان

۵) رودهای کارون و زاینده‌رود از کدام شهرها عبور می‌کنند؟ کارون از اهواز و زاینده رود از اصفهان

۶) سفید رود از به‌هم پیوستن کدام رودها به‌وجود آمده است؟ شاهرود و قزل اوزن

ایران توشه
توشه ای برای موفقیت

فعالیت صفحه‌ی ۲۷ کتاب‌درسی

۱) روستانشینان از آب رودها برای چه کارهایی استفاده می‌کنند؟

آبیاری زمین‌های کشاورزی، شست‌وشو، آشامیدن، پخت و پز و ...

۲) شهرنشینان از آب رودها برای چه کارهایی استفاده می‌کنند؟ آشامیدن، شست‌وشو، پخت و پز و ...

۳) چرا آب بعضی از رودهای کشور ما برای کشاورزی مناسب نیست؟ چون نمک دارد و شور است.

۴) پرس‌وجو کنید که آیا در نزدیکی شهر یا روستای محلّ زندگی شما رودی وجود دارد، نام آن چیست و از آن چه استفاده هایی می‌شود؟

رود کرج که آب آن وارد سدّ امیرکبیر می‌شود و بعد از تصفیه مورد استفاده‌ی مردم قرار می‌گیرد.

Scanned by CamScanner

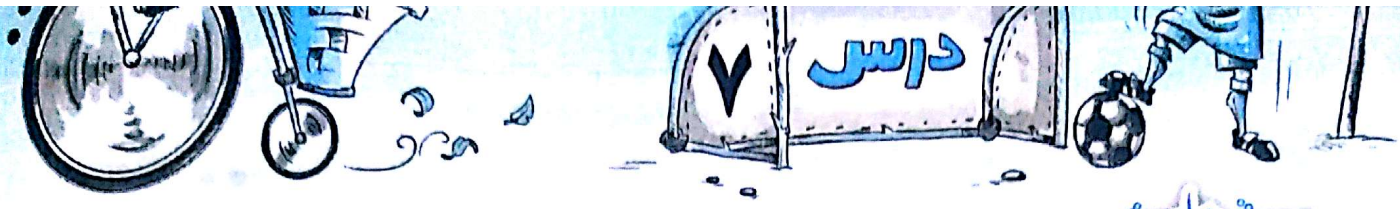

پرسش‌های متن

پاسخ‌ها	
۱. صنعت را تعریف کنید.	هر کارخانه‌ای برای تولید کالا به موادّ اوّلیه نیاز دارد. این موادّ اوّلیه را به کارخانه می‌برند. در کارخانه، کارگران به‌کمک ماشین‌آلات در آن‌ها تغییراتی به‌وجود می‌آورند و آن‌ها را به کالاهای مورد نیاز تبدیل می‌کنند. به این فعّالیت «صنعت» می‌گویند.
۲. برای تهیه‌ی نخ از کدام منابع طبیعی استفاده می‌شود؟	پشم و پنبه
۳. کارخانه‌ها برای تولید کالا به چه چیزهایی نیاز دارند؟	مواد اولیه، سرمایه، نیروی کار، ماشین‌آلات و ابزار
۴. صنایع مادر چه کالاهایی تولید می‌کنند؟	کالاهایی که مردم آن‌ها را نمی‌خرند و از آن‌ها به‌طور مستقیم استفاده نمی‌کنند. از این کالاها در کارخانه‌های دیگر استفاده می‌شود.
۵. صنایع مصرفی چه کالاهایی تولید می‌کنند؟	کالاهایی که مردم آن‌ها را می‌خرند و به‌طور مستقیم مصرف می‌کنند یا مورد استفاده قرار می‌دهند.
۶. موادّ اوّلیه برای تولید موادّ شیمیایی در کارخانه‌های پتروشیمی چیست؟	نفت و گاز
۷. در کارخانه‌های پتروشیمی از مواد شیمیایی برای تولید چه چیزهایی استفاده می‌شود؟	تولید رنگ، چسب، کود شیمیایی، لاستیک و مواد شوینده

ایران توشه
توشه‌ای برای موفقیت

Scanned by CamScanner

۸. در کارخانه‌های ماشین‌سازی چه چیزهایی برای سایر کارخانه‌ها تولید می‌شود؟

ماشین‌آلات و ابزار، دیگ بخار، جرثقیل و دستگاه‌هایی مانند این‌ها

۹. موادّ اوّلیه‌ی کارخانه‌های ماشین‌سازی معمولاً از چه معادنی تهیه می‌شود؟

معادن آهن، سُرب، روی و مس

۱۰. سه نمونه از صنایع مصرفی را نام ببرید.

کیف و کفش، قند و شکر، اتومبیل‌سازی

۱۱. سه نمونه از صنایع مادر را نام ببرید.

پتروشیمی، ذوب آهن و تولید فولاد، ماشین‌سازی

۱۲. همه‌ی کالاهایی که از آن‌ها استفاده می‌کنیم از _____ به‌دست می‌آیند.

منابع طبیعی

۱۳. به‌طورکلی صنایع کارخانه‌ای به دو دسته‌ی _____ و _____ تقسیم می‌شوند.

صنایع مادر - صنایع مصرفی

۱۴. مهم‌ترین استان صنعتی ایران که بیش‌ترین صنایع مصرفی را در خود جای داده است، _____ است.

تهران

۱۵. اولین کارخانه‌ی ذوب آهن ایران در نزدیکی _____ ساخته شده است.

اصفهان

۱۶. سنگ‌آهن مورد نیاز کارخانه‌ی ذوب آهن اصفهان از معادن آهن استان _____ تأمین می‌شود.

یزد

۱۷. معدن مس _____ از بزرگ‌ترین معادن مس دنیاست.

سرچشمه‌ی کرمان

۱۸. صنایع مادر برای تولید کالا، موادّ اوّلیه‌ی خود را از _____ تأمین می‌کنند.

معدن‌ها

ایران توشه
توشه ای برای موفقیت
Scanned by CamScanner

فعالیت

بخش الف کاربرگه‌ی شماره‌ی (۵) را در کلاس انجام دهید تا با «موادّ اوّلیه» بیش‌تر آشنا شوید.

کاربرگه‌ی شماره‌ی ۵: مواد اولیه‌ی کارخانه‌ها

کارخانه‌ها برای تولید هریک از کالاهای زیر به کدام موادّ اوّلیه نیاز دارند؟

از جدول پایین استفاده کنید.

مواد اوّلیه		کالای تولید شده
گوجه‌فرنگی	←	رب گوجه‌فرنگی
آرد	←	ماکارونی
شیر	←	پنیر و ماست
چوب	←	کتاب
فولاد + پشم + ورقه‌ی فلزی + چرم + مس	←	خودرو
پشم	←	پتو
ورقه‌ی فلزی	←	قابلمه
چوب + زغال	←	مداد
شیشه	←	تنگ و لیوان
چوب + پارچه	←	مبلمان
پلاستیک	←	کیسه‌ی زباله
چرم	←	کیف

موادّ اوّلیه

ورقه‌ی فلزی	چوب	فولاد
گوجه‌فرنگی	آرد	شیر
پارچه	پلاستیک	شیشه
زغال	پشم	نخ
کاغذ	چرم	مس

ایران توشه
توشه ای برای موفقیت

Scanned by CamScanner

فعالیت صفحه‌ی ۳۱ کتاب‌درسی

۱ چرا در اطراف شهرهای بزرگ، کارخانه‌های بیش‌تری تأسیس می‌شود؟ به‌خاطر وجود سرمایه و نیروی کار بیش‌تر و راحتی حمل و نقل کالاها به اطراف.

۲ معین کنید کدام صنایع زیر مصرفی و کدام مادر هستند.

(پتروشیمی) صنایع مادر

(فرش) صنایع مصرفی

(کفش) صنایع مصرفی

(قند و شکر) صنایع مصرفی

(فولاد) صنایع مادر

(پارچه‌بافی) صنایع مصرفی

فعالیت صفحه‌ی ۳۲ کتاب‌درسی

۱ به نقشه‌ی پراکندگی صنایع و معادن ایران توجّه کنید. برای هریک از صنایع دو شهر را نام ببرید.

پتروشیمی: اصفهان و شیراز

ذوب آهن: اصفهان و اهواز

ماشین‌سازی: اراک و تبریز

ایران توشه
توشه ای برای موفقیت

Scanned by CamScanner

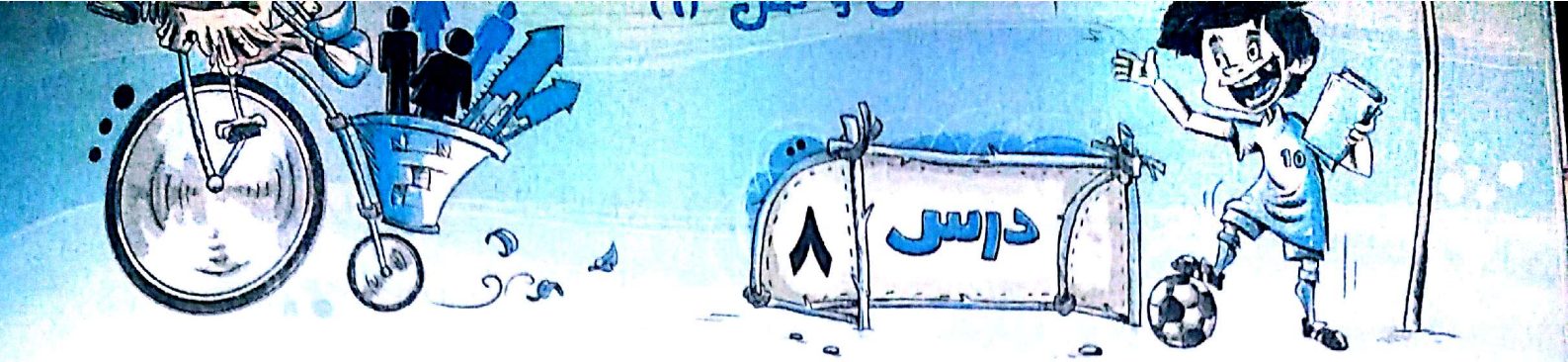

پرسش‌های متن	پاسخ‌ها
۱. راه‌ها برای چه کاری لازم هستند؟	برای جابه‌جایی مردم و کالاها از مکانی به مکان دیگر
۲. وسایل حمل و نقل چیست؟	به وسایلی که مردم و کالاها را جابه‌جا می‌کنند، وسایل حمل و نقل می‌گویند.
۳. امروزه برای جابه‌جا شدن در شهرها از چه وسایلی استفاده می‌کنند؟	اتومبیل شخصی، تاکسی، اتوبوس، قطار شهری (مترو)، وَن، موتورسیکلت و ...
۴. کالاهای مورد نیاز ما پس از تولید در کارخانه‌ها چگونه به فروشگاه‌ها و مراکز خرید فرستاده می‌شوند؟	این کالاها با وسایل حمل و نقل از راه‌های ارتباطی میان شهرها و روستاها می‌گذرند و به فروشگاه‌ها و مراکز خرید فرستاده می‌شوند.
۵. اگر در یک ناحیه، محصولی بیش‌تر از نیاز مردم تولید شود، آن را چه می‌کنند؟	مقداری از آن محصول را برای فروش به جاهای دیگر می‌فرستند.
۶. بازرگانی را تعریف کنید.	به خرید و فروش کالا در داخل یک کشور یا با کشورهای دیگر، بازرگانی می‌گویند.
۷. صادرات را تعریف کنید.	کالاهایی که در داخل یک ناحیه تولید شده‌اند، برای فروش به جاهای دیگر فرستاده می‌شوند؛ به این کار صادرات می‌گویند.
۸. واردات را تعریف کنید.	کالاهایی که در خارج از یک ناحیه تولید شده‌اند، برای فروش به آنجا وارد می‌شوند، به این کار واردات می‌گویند.
۹. راه‌ها و وسایل حمل و نقل به چند دسته تقسیم می‌شوند؟ نام ببرید.	سه دسته: زمینی، هوایی و آبی

ایران توشه
توشه ای برای موفقیت
Scanned by CamScanner

۱۰. حمل و نقل زمینی از چند طریق انجام می‌شود؟ نام ببرید.

دو طریق: راه‌های جاده‌ای و راه‌آهن

۱۱. آزادراه در راه‌های جاده‌ای یعنی چه؟

یعنی در آن‌ها، مسیر رفت و برگشت با مانع‌هایی از هم جدا شده‌اند. بنابراین در آن خطر تصادف دو خودرو از روبه‌رو کم‌تر است.

۱۲. رانندگان و مسافران در سفرهای جاده‌ای چه نکات ایمنی را باید رعایت کنند؟

الف) همه‌ی سرنشینان خودروها، یعنی رانندگان و مسافران باید کمربند ایمنی خود را ببندند.

ب) رانندگان در هنگام رانندگی نباید چیزی بخورند و بیاشامند و نباید با تلفن همراه صحبت کنند.

پ) رانندگان باید با سرعت مجاز رانندگی کنند.

۱۳. اغلب تصادف‌ها در اثر ..... رخ می‌دهند.

سرعت غیرمجاز

صفحه‌ی ۳۴ کتاب درسی

فعالیت

مطالعات اجتماعی

پرس‌وجو کنید که پیش از اختراع اتومبیل، مردم از چه وسایلی برای حمل و نقل استفاده می‌کرده‌اند و این وسایل چه تفاوتی با وسایل حمل و نقل امروزی داشته‌اند؟

گاری، درشکه، اسب و اتومبیل‌های قدیمی. این وسایل مانند وسایل امروزی پیشرفته نبودند و برای جابه‌جایی افراد و کالاها فضای کافی و همچنین سرعت زیادی نداشتند. اما وسایل حمل و نقل امروزی با سرعت بیش‌تر و فضای بزرگ‌تر، تعداد بیش‌تری از مردم را جابه‌جا می‌کنند.

صفحه‌ی ۳۴ کتاب درسی

فعالیت

۱ در کلاس درباره‌ی موارد زیر، گفت‌وگو کنید.

به نظر شما کدام‌یک از وسایلی که تصویر آن‌ها را می‌بینید، برای سفرهای درون‌شهری، مناسب‌ترند؟

اتوبوس، وَن، قطار شهری، تاکسی و قطار شهری (مترو)

ایران توشه
توشه‌ای برای موفقیت
Scanned by CamScanner

کدام‌یک از این وسایل، آلودگی هوای کم تری ایجاد می‌کنند؟ قطار شهری (مترو)

- با استفاده از کدام‌یک از آن‌ها، مشکل ترافیک، کم‌تر می‌شود؟ قطار شهری و اتوبوس

کدام‌یک کم‌هزینه‌تر است؟ قطار شهری و اتوبوس

تعداد کدام‌یک را بهتر است در آینده در جامعه افزایش دهیم؟ چرا؟

قطار شهری؛ چون آلودگی و ترافیک کم‌تری دارد و می‌تواند تعداد زیادی جمعیت را در زمان کوتاهی جابه‌جا کند و از نظر هزینه نیز به‌صرفه‌تر می‌باشد.

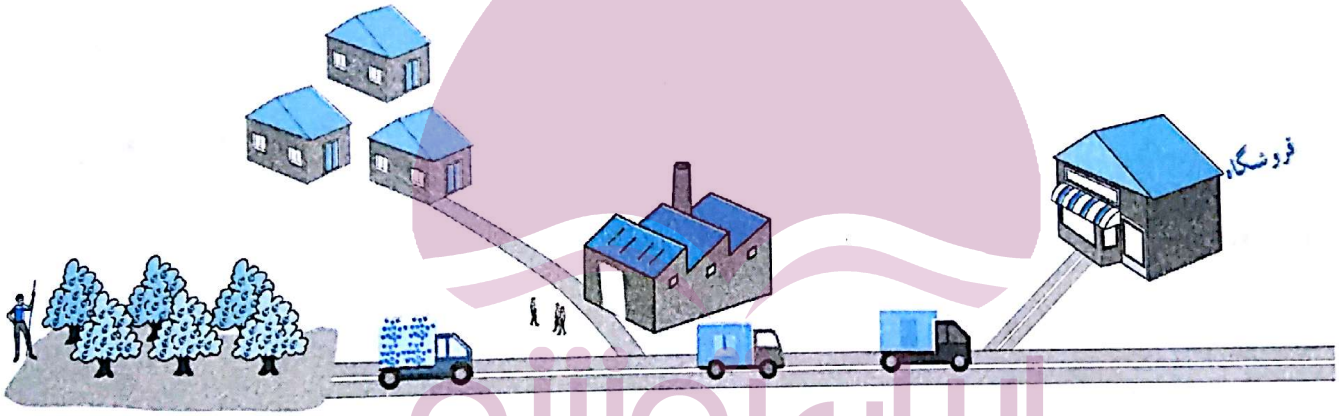

فعالیت صفحه‌ی ۳۵ کتاب‌درسی

تصویر زیر، یک کارخانه‌ی کمپوت‌سازی را نشان می‌دهد. این کارخانه برای چه چیزهایی به راه‌ها و وسایل حمل و نقل نیاز دارد؟

(۱) برای حمل میوه‌ها و محصولات کمپوت‌سازی به کارخانه

(۲) برای حمل کمپوت‌ها پس از آماده شدن به فروشگاه‌ها و مغازه‌ها

(۳) برای رفت‌وآمد کارکنان کارخانه

ایران توشه
توشه‌ای برای موفقیت

Scanned by CamScanner

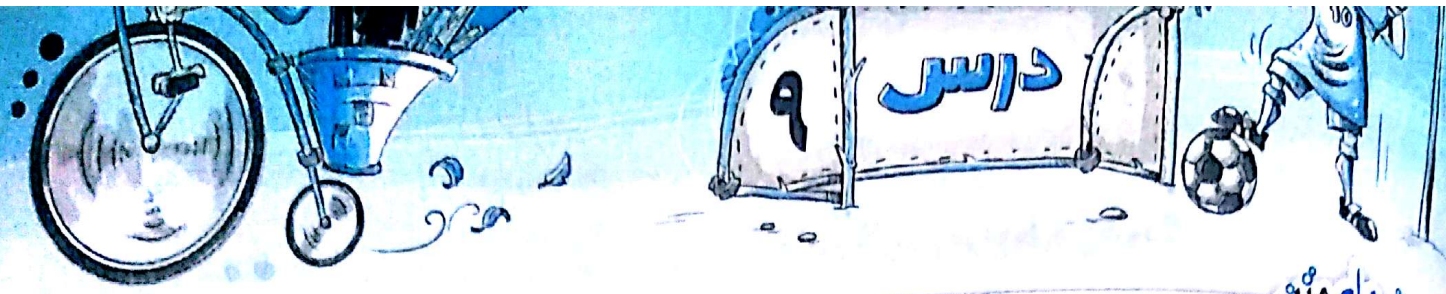

پرسش‌های متن

پرسش	پاسخ‌ها
۱. به کسی که قطار را هدایت می‌کند، چه می‌گویند؟	راهبر قطار یا لوکوموتیوران
۲. وظیفه‌ی ناخدا چیست؟	هدایت کشتی در مسیرهای مشخص شده از روی نقشه؛ مدیریت افرادی که در کشتی کار می‌کنند.
۳. صادرات کشور ما چیست؟	قالی، خشکبار، پتروشیمی، مس، محصولات کشاورزی، نفت و گاز
۴. واردات کشور ما چیست؟	وسایل برقی، کاغذ، ماشین‌آلات، دارو
۵. بندر چه جایی است؟	بندر جایی در کنار دریاست که کشتی‌ها در آنجا توقّف و بارگیری می‌کنند یا بار خود را تخلیه می‌کنند.
۶. هدایت هواپیما را چه کسانی به‌عهده دارند؟	خلبان و کمک‌خلبان
۷. خلبان قبل از پرواز چه کارهایی انجام می‌دهد؟	مقدار سوخت هواپیما و سیستم ایمنی آن را بررسی می‌کند. از شرایط آب‌وهوایی مسیر خود آگاه می‌شود و با هماهنگی برج مراقبت پرواز را انجام می‌دهد.
۸. به کسی که کشتی را هدایت می‌کند ..... یا ..... می‌گویند.	ناخدا - کاپیتان
۹. بخش عمده‌ی صادرات و واردات کشور ما از طریق ..... و به‌وسیله‌ی ..... صورت می‌گیرد.	بندرها - کشتی
۱۰. پروازهای خارجی در فرودگاه ..... انجام می‌شود.	بین‌المللی

ایران توشه
توشه‌ای برای موفقیت
Scanned by CamScanner

صفحه‌ی ۳۹ کتاب درسی

فعالیّت

با توجّه به نقشه، پاسخ دهید.

۱) راه‌آهن سراسری ایران به کدام بندر در کناره‌ی دریای خزر مربوط می‌شود؟ بندرترکمن

۲) راه‌آهن سراسری ایران به کدام بندرها در کناره‌ی خلیج فارس مربوط می‌شود؟

بندر خرمشهر، بندرعباس، بندر امام خمینی

۳) با توجه به مطالب درس پیش، سنگ آهن معدن‌های چادُرمَلو و بافق با چه وسیله‌ای به کارخانه‌ی ذوب‌آهن می‌رسد؟ قطار

اگر در شهر یا روستای شما ایستگاه راه‌آهن باشد و قطار از آنجا عبور کند، برای حفظ ایمنی ساکنان منطقه و قطار چه کارهایی انجام می‌شود؟ در این باره به‌کمک بزرگ‌ترها پرس‌وجو کنید.

(۱) دیوار کشی خطوط ریلی (۲) استفاده از میله‌ی جداکننده برای خطوط مشترک قطار و اتومبیل

صفحه‌ی ۴۲ کتاب درسی

فعالیّت

۱) کاربرگه‌ی شماره‌ی ۸ (مقایسه‌ی انواع وسایل حمل و نقل) را در کلاس انجام دهید.

کاربرگه‌ی شماره‌ی ۸: مقایسه‌ی انواع وسایل حمل و نقل

۱- برای هریک از سفرهای زیر وسیله‌ی حمل و نقل و راه مناسب را انتخاب کنید و دلیل آن را بنویسید.

	نوع		علّت
	راه	وسیله‌ی حمل و نقل	
رفتن به شهرهای مشهد، شیراز یا گرگان در تعطیلات نوروز	راه‌آهن	قطار مسافربری	ایمن و ارزان است و تعداد بیش‌تری از افراد را می‌تواند جابه‌جا کند.
شرکت در مراسم حج (مکّه)	هوایی	هواپیما	مسیر بسیار طولانی است.
بردن نفت و زغال‌سنگ به یک کشور دور	دریایی	کشتی	کشتی‌ها برای حمل کالاهای سنگین بسیار مناسب هستند و بسیار ارزان می‌باشند.
رفتن به منزل یکی از اقوام در خارج از شهر یا روستا	زمینی (جادّه‌ای)	اتوبوس	نسبت به قطار ارزان‌تر است و راه نیز طولانی نیست.

ایران توشه
توشه ای برای موفقیت
Scanned by CamScanner

۲- در جدول زیر، خوبی‌ها و بدی‌های هر یک از وسایل نقلیه را بنویسید.

وسیله	خوبی‌ها	بدی‌ها
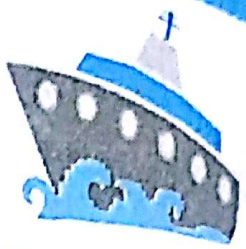	بسیار ارزان است، برای حمل کالاهای سنگین بسیار مناسب است.	خیلی آهسته حرکت می‌کند. همه‌ی کشورها به دریا راه ندارند.
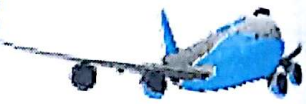	سرعت زیادی دارد. مسافت طولانی را در مدّت کمی طی می‌کند. مناسب حمل مسافر و کالاهای سبک است.	هزینه‌ی آن زیاد است. مناسب کالاهای سنگین نیست.
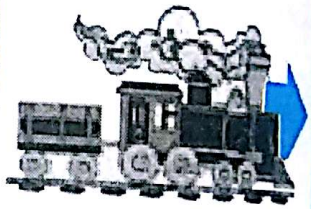	ارزان است. مقدار بیش‌تری مسافر و کالا را حمل و جابه‌جا می‌کند. از بقیّه‌ی وسایل حمل و نقل ایمن‌تر است.	خطوط راه‌آهن در تمام شهرها وجود ندارد.

ایران توشه
توشه ای برای موفقیت

۲ اگر در جنوب کشور دریا وجود نداشت، ما چه مشکلاتی داشتیم؟ کشور ما دچار کم‌آبی شدید می‌شد و همچنین نمی‌توانستیم از طریق این دریاها با کشورها و قارّه‌های دیگر ارتباط داشته باشیم. صادرات و واردات کشورمان نیز بسیار کم می‌شد.

Scanned by CamScanner

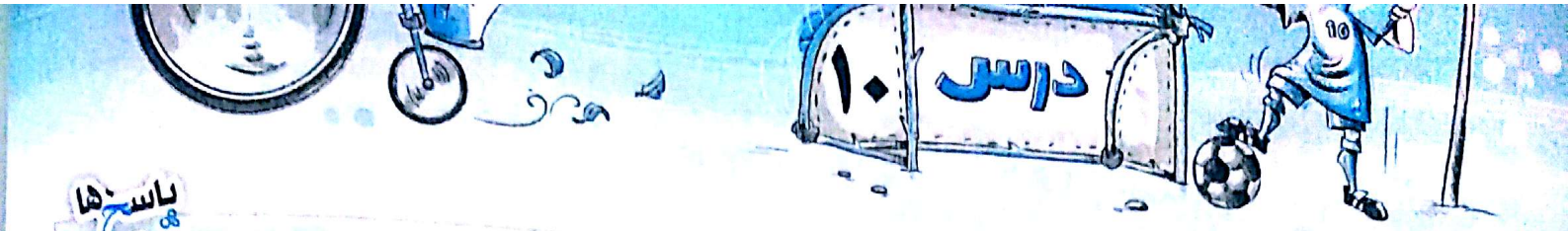

پرسش‌های متن

۱. مهم‌ترین وظایف حکومت‌ها را بنویسید.

پاسخ‌ها

الف) وضع قوانین و مقرّرات برای اداره‌ی جامعه

ب) تأمین وسایل رفاه و آسایش مردم و پیشرفت کشور مثل آموزش و پرورش، بهداشت و درمان و ...

پ) رسیدگی به شکایت‌ها و حلّ اختلافات مردم

ت) حفظ امنیت و جلوگیری از کار افرادی که قانون و مقرّرات را رعایت نمی‌کنند.

ث) دفاع از کشور در مقابل حمله‌ی دشمن

۲. حکومت سلطنتی پهلوی در چه سالی و به رهبری چه کسی سرنگون شد؟

پس از پیروزی انقلاب اسلامی در سال ۱۳۵۷ به رهبری امام خمینی، حکومت سلطنتی پهلوی سرنگون شد.

۳. حکومت ایران در چه تاریخی به جمهوری اسلامی تبدیل شد؟

۱۲ فروردین ۱۳۵۸

۴. جمهوری اسلامی چه نوع حکومتی است؟

حکومتی است که در آن قوانین اسلامی اجرا می‌شود و مردم در اداره‌ی کشور و انتخاب افراد شایسته برای حکومت نقش دارند.

۵. چه کسانی کشور ما را اداره می‌کنند؟

الف) رهبر

ب) قوای سه‌گانه (مقننه، مجریه و قضاییه)

۶. برطبق قانون اساسی، رهبری جامعه‌ی اسلامی ما برعهده‌ی کیست؟

فقیهی که از مسائل زمان آگاهی دارد.

ایران توشه
توشه ای برای موفقیت

Scanned by CamScanner

۷. رهبر جامعه‌ی اسلامی باید چگونه باشد؟

نمونه‌ی یک مسلمان کامل باشد. عالم، عادل و شجاع باشد. از دستورهای اسلام پیروی کند. از اوضاع جامعه به‌خوبی آگاه باشد تا بتواند جامعه را به بهترین شکل هدایت و رهبری کند.

۸. پس از رحلت امام خمینی (ره) چه کسی رهبری کشور اسلامی را به‌دست گرفتند؟ در چه سالی؟

آیت‌الله خامنه‌ای - در سال ۱۳۶۸

۹. قوه‌ی مقننه از چه کسانی تشکیل شده است؟

مجلس شورای اسلامی و شورای نگهبان

۱۰. قوی مجریّه شامل چه کسانی است؟

رئیس‌جمهور و وزیران

۱۱. وظیفه‌ی قوّه‌ی مقننه در کشور ما چیست؟

قانون‌گذاری

۱۲. وظیفه‌ی قوّه‌ی مجریه چیست؟

اجرای قوانین، تأمین وسایل رفاه و آسایش مردم و پیشرفت کشور

۱۳. پنج نمونه از کارهای دولت را بنویسید.

۱) ساختن جادّه، پل و بیمارستان ۲) کمک به کشاورزی و صنایع ۳) فراهم کردن امکانات برای آموزش و پرورش و بهداشت و درمان مردم ۴) صادرات و واردات ۵) روابط با کشورهای خارجی و حفظ امنیت مردم

۱۴. وظیفه‌ی قوّه‌ی قضاییه چیست؟

۱) بر اجرای درست قوانین نظارت دارد.

۲) از طریق دادگاه‌ها به اختلاف‌ها و شکایت‌های مردم رسیدگی می‌کند.

۱۵. مهم‌ترین قانون هر کشور، ..... آن است.

قانون اساسی

ایران توشه
توشه ای برای موفقیت

Scanned by CamScanner

۱۶. در قانون اساسی ..... مشخّص شده است.	روش اداره‌ی هر کشور
۱۷. نمایندگان مجلس شورای اسلامی هر ..... یک‌بار با رأی ..... انتخاب می‌شوند.	چهارسال - مردم
۱۸. قوّه‌ی مجریه همان ..... است.	دولت
۱۹. رئیس‌جمهور هر ..... یک‌بار با رأی مردم انتخاب می‌شود.	چهار سال

صفحه‌ی ۴۳ کتاب‌درسی

فعالیّت

۱ گفت‌وگو کنید.

متن را بخوانید. فرض کنید که این گروه مدیر و معاونانی نداشتند؛ چه مشکلاتی در اردو برایشان پیش می‌آمد؟

(۱) نظم گروه به‌هم می‌خورد. (۲) تقسیم وظایف انجام نمی‌شد و هرکس هر کاری دوست داشت انجام می‌داد. (۳) اگر برای کسی مشکلی پیش می‌آمد، نمی‌دانست باید چه کند و به چه کسی مراجعه کند. (۴) در هنگام گردش ممکن بود بچّه‌ها به هرجا که بخواهند بروند و آسیب ببینند، چون کسی مراقب آن‌ها نبود.

ایران توشه
توشه ای برای موفقیت

صفحه‌ی ۴۴ کتاب‌درسی

فعالیّت

۲ میان وظایف اصلی حکومت‌ها و وظایفی که در نمودار بالا می‌بینید، چه شباهت‌هایی می‌توانید پیدا کنید؟

رسیدگی به اختلافات و حفظ ایمنی(مشابه وظیفه‌ی قوّه‌ی قضاییه) نوشتن و وضع قوانین و مقررات (مشابه وظیفه‌ی قوّه‌ی مقننه)امور اجرایی که همان تأمین وسایل و رفاه و آسایش دیگران است. (مشابه وظیفه‌ی قوّه‌ی مجریه)

Scanned by CamScanner

فعالیت

۱ هم‌اکنون، رئیس‌جمهور کشور ما چه کسی است؟ پرس و جو کنید. آقای دکتر حسن روحانی

وزیر آموزش و پرورش کیست؟ پرس‌وجو کنید. آقای دکتر فانی

۳ کاربرگه‌ی شماره‌ی (۹) را اجرا کنید.

کاربرگه‌ی شماره‌ی ۹: چه کسانی کشور ما را اداره می‌کنند؟

۱-

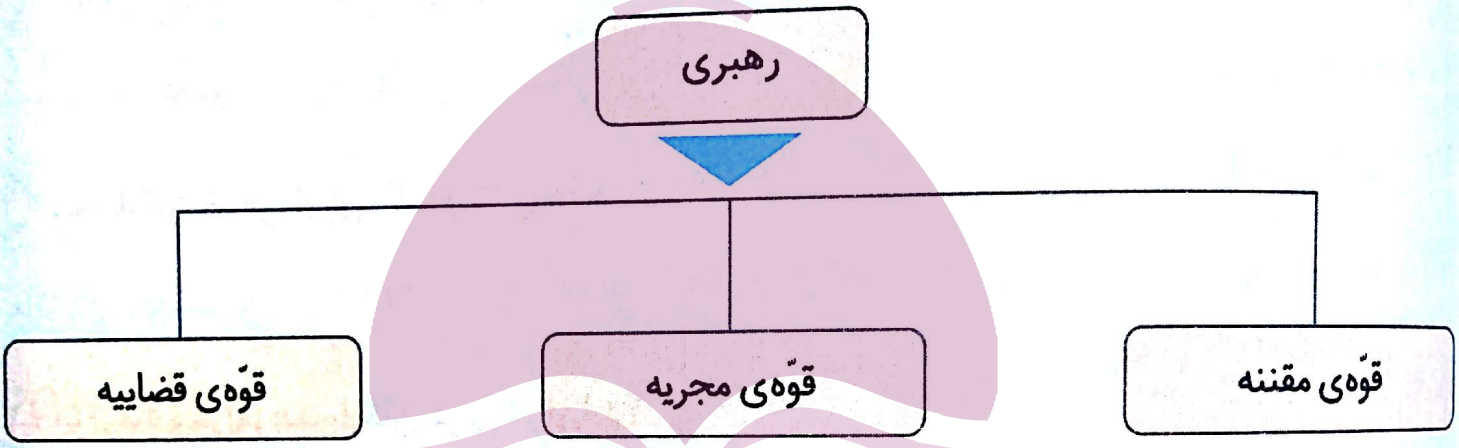

نمودار را کامل کنید.

۲- هر یک از اخبار زیر به فعّالیّت‌های کدام قوّه مربوط است؟

- قانون مالیات شرکت‌ها به تصویب رسید.	(مقننه)
- امروز رئیس‌جمهور کارخانه‌ی فولاد را افتتاح کرد.	(مجریه)
- آقای سعیدی با یک نفر بر سر قرارداد خرید زمین اختلاف پیدا کرده است.	(قضاییه)
- وزیر راه اعلام کرد: خطّ‌آهن سریع‌السیر تهران - اصفهان ساخته می‌شود.	(قوّه‌ی مجریه)
- امروز قوانین جدید راهنمایی و رانندگی در مجلس بررسی می‌شود.	(مقننه)

ایران توشه
توشه ای برای موفقیت

Scanned by CamScanner

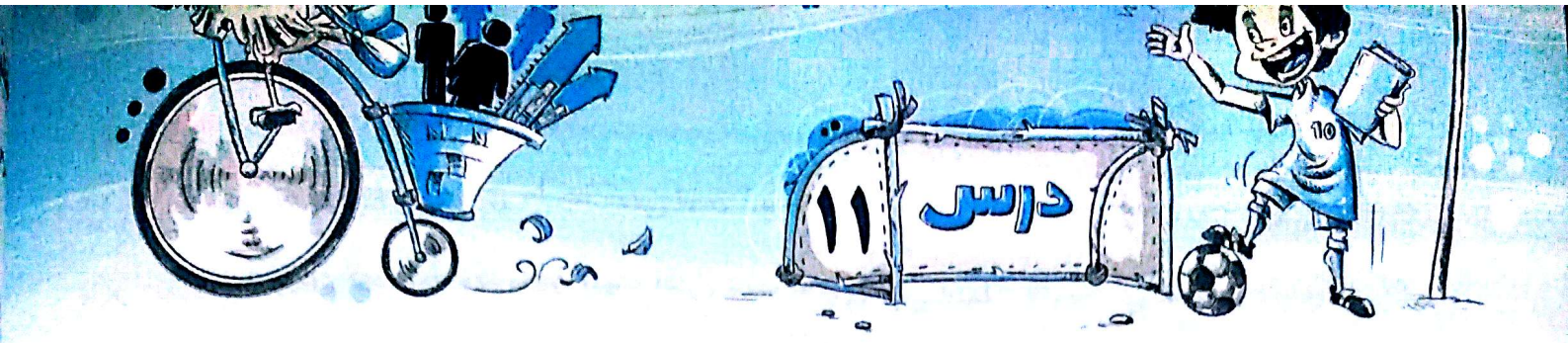

صفحه‌ی ۵۰ کتاب درسی

فعالیّت

نقشه‌خوانی

۱ کدام کشورها در شمال ایران قرار دارند؟

ترکمنستان، جمهوری آذربایجان و ارمنستان

۲ همسایگان شرقی ایران، کدام کشورها هستند؟

افغانستان، پاکستان

۳ آیا ترکیه و عراق همسایگان غربی ایران‌اند؟

بله

۴ کم‌وسعت‌ترین (کوچک‌ترین) کشور همسایه‌ی ایران کدام است؟

ارمنستان

۵ کدام کشورهای همسایه مانند ایران، به دریای خزر راه دارند؟

ترکمنستان، جمهوری آذربایجان

۶ کدام کشور همسایه مانند ایران به دریای عمان راه دارد؟

پاکستان

ایران توشه
توشه‌ای برای موفقیت

Scanned by CamScanner

فعالیت

درس‌های ارمنستان و آذربایجان را مطالعه کنید و کاربرگه‌ی شماره‌ی ۱۰ را در کلاس انجام دهید.

کاربرگه‌ی شماره‌ی ۱۰: جمهوری آذربایجان، ارمنستان

متن مربوط به جمهوری آذربایجان و ارمنستان را بخوانید. با توجّه به نقشه و متن به‌طور گروهی به پرسش‌ها پاسخ دهید.

الف)

نقشه‌خوانی

۱- نام رشته‌کوه اصلی آذربایجان قفقاز است.

۲- کدام رود بین ایران و جمهوری آذربایجان قرار دارد؟ این رود به کجا می‌ریزد؟

رود ارس که به دریای خزر می‌ریزد.

۳- کدام شهر جمهوری آذربایجان و ایران، هم‌نام هستند؟ آستارا

۴- اگر کسی بخواهد برای تعطیلات نوروز به کشور آذربایجان سفر کند، چه لباس‌هایی باید همراه خود ببرد؟ چرا؟ لباس‌های گرم؛ چون بیش‌تر مساحت این کشور کوهستانی است و در مناطق کوهستانی هوا سرد است.

ایران توشه
توشه‌ای برای موفقیت

۵- چرا ماهیگیری در جمهوری آذربایجان رونق دارد؟

چون در کنار دریای خزر قرار گرفته است.

۶- چرا کشاورزی در جمهوری آذربایجان بسیار پررونق است؟

چون در نواحی داخلی و شرقی آن، جلگه‌های پست آبرفتی قرار دارند.

۷- جمهوری آذربایجان در چه زمینه‌هایی با کشور ایران مشترک است؟

دین (اسلام)، برگزاری جشن نوروز، صنایع دستی مثل فرش و سفالگری، داشتن منابع نفت و گاز، رونق کشاورزی و ماهیگیری

Scanned by CamScanner

ب)

نقشه‌خوانی

۱- کدام رود، کشور ایران را از ارمنستان جدا می‌کند؟ رود ارس

۲- کشور ارمنستان را از نظر دسترسی به دریا با جمهوری آذربایجان مقایسه کنید. دسترسی یک کشور به دریا چه فایده‌هایی دارد؟

کشور ارمنستان بین دو بخش کوچک و بزرگ جمهوری آذربایجان قرار گرفته و به دریا راه ندارد، امّا بخش بزرگ جمهوری آذربایجان در کنار دریای خزر قرار گرفته است. دسترسی به دریا باعث رونق کشاورزی و ایجاد شغل و جذب توریست می‌شود.

۳- چرا ارمنستان بیشتر موادّ اوّلیه‌ی کارخانه‌های خود را از خارج وارد می‌کند؟

چون این کشور کم‌وسعت است و از نظر منابع معدنی، فقیر است.

۵- چرا به این کشور ارمنستان می‌گویند؟

چون ۹۸ درصد مردم این کشور، پیرو دین مسیح (ع) هستند و ارمنی‌اند.

ایران توشه
توشه ای برای موفقیت

Scanned by CamScanner

فعالیت

متن درس‌های پاکستان و ترکمنستان را مطالعه کنید و کاربرگه‌ی شماره‌ی(۱۱) را در کلاس انجام دهید.

کاربرگه‌ی شماره‌ی ۱۱: پاکستان، ترکمنستان

متن مربوط به پاکستان و ترکمنستان را بخوانید. با توجّه به نقشه و متن به‌طور گروهی به پرسش ها پاسخ دهید.

الف)

نقشه‌خوانی

۱- جلگه‌ی وسیع مرکزی پاکستان از آبرفت‌های کدام رود به‌وجود آمده است؟ رود سند

۲- بندر مهمّ پاکستان در کناره‌ی اقیانوس هند چه نام دارد؟ چرا این بندر دارای اهمّیت جهانی است؟ بندر کراچی؛ زیرا از مهم‌ترین مراکز تجارت و صادرات و واردات دنیاست.

۳- چرا کشت برنج و پنبه در پاکستان رونق دارد؟

به‌دلیل جلگه‌های وسیع حاصلخیز

۵- چرا کوه‌نوردان کشورهای مختلف، به سفر به پاکستان علاقه‌مندند؟

چون در شمال و غرب این کشور کوه‌های بلندی قرار گرفته مثل قلّه‌ی «کی ۲» که بیش از ۸۰۰۰ متر ارتفاع دارد.

۶- کشورهای ایران و پاکستان چه اشتراکاتی دارند؟

دین (اسلام)، برگزاری جشن عید نوروز، عید قربان و عید فطر، رونق کشاورزی

ایران توشه
توشه ای برای موفقیت

Scanned by CamScanner

ب)

نقشه‌خوانی

۱- صحرای بزرگی که بخش عمده‌ای از کشور ترکمنستان را فرا گرفته است، چه نام دارد؟

بیابان قره‌قوم

۲- رود آمودریا به کدام دریاچه می‌ریزد؟ دریاچه‌ی آرال

۳- پایتخت و یک شهر مهمّ ترکمنستان را نام ببرید. پایتخت: عشق‌آباد، شهر مهم: مرو

۴- چرا قالی‌بافی از صنایع دستی عمده‌ی کشور ترکمنستان است؟

چون کشت پنبه و تهیّه‌ی پشم در این کشور رونق دارد.

۵- مردم ترکمنستان به کدام ورزش علاقه‌ی زیادی دارند؟ چرا؟

سوارکاری، چون اسب‌های ترکمنی بسیار معروف‌اند.

۶- کشور ایران با کشور ترکمنستان چه اشتراکاتی دارد؟

دین (اسلام)، برگزاری جشن نوروز، رونق کشاورزی

ایران توشه
توشه ای برای موفقیت

Scanned by CamScanner

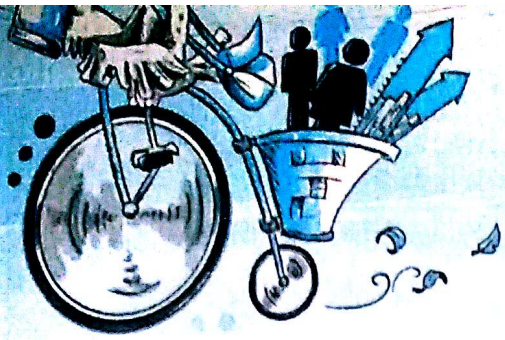

درس ۱۳

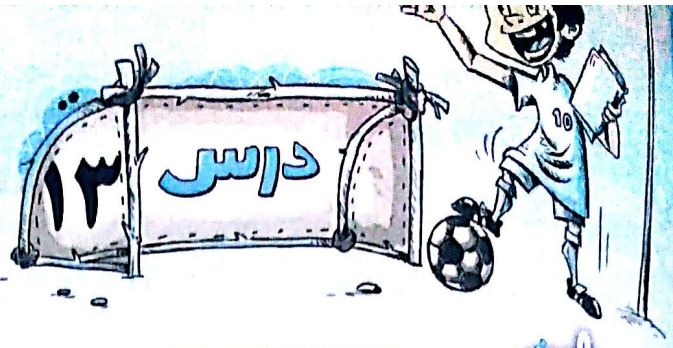

پرسش‌های متن

۱. چه وقتی روز و چه وقتی شب است؟ توضیح دهید.

۲. خورشید هر روز از کدام سمت طلوع و از کدام سمت غروب می‌کند؟

۳. چه زمانی از شبانه روز، ظهر است؟

۴. حرکت چرخشی زمین را تعریف کنید.

۵. حرکت انتقالی زمین را تعریف کنید.

۶. خط‌های فرضی روی کره‌ی جغرافیایی و نقشه‌ها برای چیست؟

۷. نیمکره چیست؟

پاسخ‌ها

وقتی زمین به دور خود می‌چرخد، یک نیمه‌ی آن در مقابل نور خورشید قرار می‌گیرد. در این هنگام، در نیمه‌ی رو به خورشید، روز است.

در همین زمان، نیمه‌ی دیگر زمین از خورشید دور است و در آنجا شب است.

خورشید هر روز از مشرق طلوع و در مغرب، غروب می‌کند.

زمانی که خورشید به طور مستقیم در بالای نقطه‌ای که ما ایستاده‌ایم قرار می‌گیرد، ظهر است.

به چرخش زمین به دور خود، حرکت چرخشی می‌گویند که بر اثر آن، شب و روز پدید می‌آید.

به گردش زمین به دور خورشید حرکت انتقالی می‌گویند که بر اثر آن، فصل‌ها پدید می‌آیند.

برای این‌که جغرافی‌دانان بتوانند سطح زمین را بهتر مطالعه کنند و بفهمند هر مکان به‌طور دقیق در کدام قسمت زمین قرار گرفته است.

اگر کره‌ی زمین را به دو قسمت مساوی تقسیم کنیم، به هر نیمه‌ی آن نیمکره گفته می‌شود.

ایران توشه
توشه ای برای موفقیت

Scanned by CamScanner

۸. خط استوا چیست؟

استوا خطی فرضی است که مانند کمربندی به دور کره‌ی زمین کشیده شده است و زمین را به دو نیمه‌ی مساوی (نیمکره‌ی شمالی و جنوبی) تقسیم می‌کند.

۹. نیمکره‌ی شمالی در کجا قرار دارد؟

در بالای خطّ استوا

۱۰. نیمکره‌ی جنوبی در کجا قرار دارد؟

در پایین خطّ استوا

۱۱. مدار چیست؟

دایره‌های فرضی هستند که با فاصله‌ی مساوی به موازات استوا رسم شده‌اند.

۱۲. نصف‌النّهار چیست؟

به خط‌های فرضی که از قطب شمال تا قطب جنوب کشیده شده‌اند، نصف‌النّهار می‌گویند.

۱۳. نصف‌النّهار مبدأ چند درجه است؟ نصف‌النّهارها چگونه تقسیم شده‌اند؟

نصف‌النّهار مبدأ، صفر درجه است. از نصف‌النّهار مبدأ به سمت شرق به ۱۸۰ درجه و به سمت غرب نیز به ۱۸۰ درجه تقسیم شده است.

۱۴. مدار استوا چند درجه است؟ مدارها چگونه تقسیم شده است؟

مدار استوا صفر درجه است. تا قطب شمال و قطب جنوب به ۹۰ درجه تقسیم شده است.

۱۵. مهم‌ترین نصف‌النّهار، چه نام دارد؟

نصف‌النّهار مبدأ

۱۶. نام دیگر نصف‌النّهار مبدأ چیست؟ چرا؟

نصف‌النّهار گرینویچ، چون از دهکده‌ی گرینویچ در نزدیکی شهر لندن عبور می‌کند.

۱۷. حرکت زمین به دور خود از ــــــ به ــــــ می‌باشد.

غرب

شرق

۱۸. شب و روز در اثر حرکت زمین به دور ــــــ به وجود می‌آید.

خودش

۱۹. یک دور گردش زمین به دور خورشید ــــــ طول می‌کشد.

۳۶۵ روز (یک سال)

ایران توشه
توشه ای برای موفقیت

Scanned by CamScanner

۲۰. نصف‌النّهار مبدأ زمین را به دو نیمه‌ی ..... و ..... تقسیم می‌کند. شرقی - غربی

۲۱. کشور ایران در نیمکره‌ی ..... و ..... قرار گرفته است. شمالی / شرقی

فعالیّت

صفحه‌ی ۶۰ کتاب درسی

۱) گردش زمین به دور خودش چند ساعت طول می‌کشد؟ ۲۴ ساعت

۲) آیا جابه‌جا شدن خورشید در طول روز مربوط به حرکت خورشید است یا حرکت زمین؟ با توجه به آنچه تاکنون آموخته‌اید، توضیح دهید. حرکت زمین؛ وقتی زمین به دور خود می‌چرخد، یک نیمه‌ی آن در مقابل نور خورشید و نیمه‌ی دیگر آن دور از خورشید است. همه‌ی مکان‌های روی زمین به‌طور پیوسته در مقابل نور خورشید قرار می‌گیرند و دوباره از مقابل آن دور می‌شوند.

فعالیّت

صفحه‌ی ۶۰ کتاب درسی

۱) شما تاکنون چند بار به دور خورشید چرخیده‌اید؟ این نکته را چگونه می‌فهمید؟ ۱۱ بار - از سن خود؛ چون هر سال که ۳۶۵ روز است، زمین یک‌بار به دور خورشید می‌چرخد.

۲) نتیجه‌ی حرکت چرخشی زمین چیست؟ پدید آمدن شب و روز

۳) نتیجه‌ی حرکت انتقالی زمین چیست؟ پیدایش فصل‌ها

ایران توشه
توشه ای برای موفقیت

شبکه‌ی مربّعات

صفحه‌ی ۶۳ کتاب درسی

اکنون محلّ دقیق هتل، مسجد و راه‌آهن را بنویسید.

هتل (د ۴) مسجد (ج ۱) راه‌آهن (الف، ب ۱)

حالا بگویید هریک از موارد زیر نشان‌دهنده‌ی چه مکانی است.

د ۲ (آتش‌نشانی) ج ۵ (مدرسه) ب، ج ۳ (فروشگاه)

Scanned by CamScanner

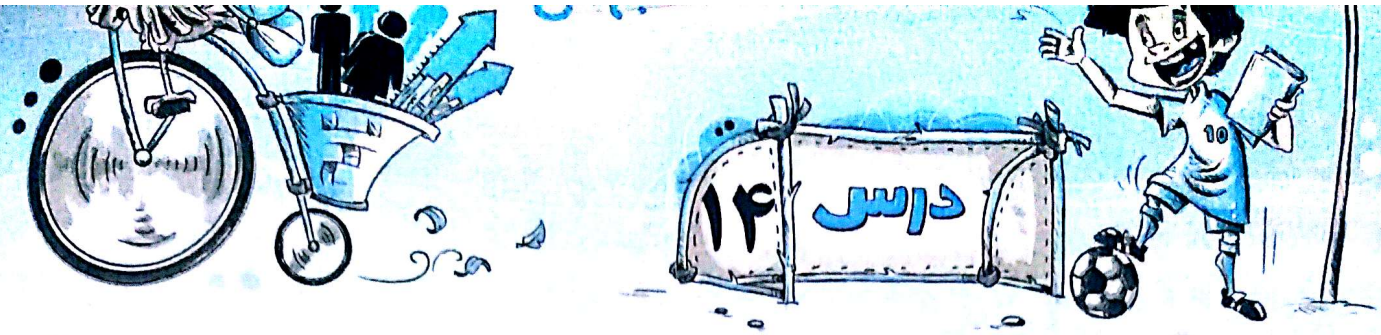

پرسش‌های متن	پاسخ‌ها
۱. قارّه چیست؟	به خشکی‌های وسیع کره‌ی زمین که در میان آب‌ها قرار گرفته‌اند، قارّه می‌گویند.
۲. اقیانوس را تعریف کنید.	به چاله‌های بزرگ سطح زمین که از آب پر شده‌اند، اقیانوس می‌گویند.
۳. کدام قارّه‌ها به یکدیگر نزدیک‌ترند؟	آسیا، اروپا و آفریقا
۴. کدام قارّه‌ها دیرتر کشف و شناخته شدند؟	آمریکا و استرالیا
۵. کدام قارّه از دو تکه تشکیل شده است؟ نام دو تکه‌ی آن را بنویسید.	قارّه‌ی آمریکا: ۱) آمریکای شمالی ۲) آمریکای جنوبی
۶. اروپاییان چگونه قارّه‌های آمریکا و استرالیا را به تصرف در آوردند؟	در گذشته‌های دور فقط تعداد کمی از بومیان به طور پراکنده در این قارّه‌ها زندگی می‌کردند. بعدها که اروپاییان در دریانوردی پیشرفت کردند، با کشتی خود را به سرزمین‌های جدید رساندند و این قارّه‌ها را به تصرّف در آوردند.
۷. پرجمعیت‌ترین کشورهای جهان کدام‌اند؟ در کدام قارّه قرار دارند؟	چین و هند در قارّه‌ی آسیا
۸. نواحی مختلف جهان از چه نظرهایی با هم تفاوت دارند؟	از نظر: ۱) ناهمواری ۲) آب و هوا ۳) پوشش گیاهی ۴) منابع طبیعی مانند آب و خاک و معادن زیرزمینی
۹. چرا شیوه‌های مختلف زندگی بر روی سیّاره‌ی زمین به وجود آمده است؟	چون در هر ناحیه از کره‌ی زمین، مردم برای رفع نیازهای خود به روش‌های خاصّی که متناسب با شرایط محیطی آن ناحیه است، با یکدیگر ارتباط برقرار می‌کنند.

ایران توشه
توشه‌ای برای موفقیت
Scanned by CamScanner

۱۰. نواحی قطبی کجاست و چه آب و هوایی دارد؟

در نزدیکی قطب شمال در سرزمین‌های مجاور سیبری - آب و هوای بسیار سرد دارد.

۱۱. چه کسانی در نواحی قطبی زندگی می‌کنند؟ خانه‌هایشان چگونه است؟

اسکیموها؛ آن‌ها خانه‌های خود را در تابستان با چادرهایی از پوست گوزن و در زمستان از قطعه‌های یخ و برف درست می‌کنند.

۱۲. لباس و غذای اسکیموها چگونه به دست می‌آید؟

لباس اسکیموها از پوست خز است و آن‌ها را از سرما حفظ می‌کند و غذایشان را از راه شکار به دست می‌آورند.

۱۳. اسکیموها برای حمل و نقل از چه چیزی استفاده می‌کنند؟

اسکیموها برای حمل و نقل از سورتمه‌هایی استفاده می‌کنند که سگ‌ها یا گوزن‌های قطبی آن‌ها را می‌کشند.

۱۴. پوشش گیاهی و زندگی جانوری در نواحی قطبی چگونه است؟

پوشش گیاهی در نواحی قطبی درختان سوزنی برگ است و حیواناتی مانند گوزن، خرس و روباه قطبی در این ناحیه زندگی می‌کنند.

۱۵. آب و هوا در ناحیه‌ی جنگل‌های استوایی چگونه است؟

در این ناحیه، در طول سال هوا گرم است و هر روز باران می‌بارد. به همین علّت در این ناحیه جنگل‌های انبوه استوایی به وجود آمده‌اند.

۱۶. شیوه‌ی زندگی بومیان کشورهای مالزی و اندونزی که در جنگل‌های استوایی زندگی می‌کنند چگونه است؟

عدّه‌ی کمی از مردم بومی در کشورهای مالزی و اندونزی به صورت قبیله‌ای در جنگل‌های استوایی زندگی می‌کنند. این مردم آداب و رسوم مخصوصی دارند و زندگی خود را از راه شکار و جمع‌آوری میوه‌ها و سبزیجات می‌گذرانند. بعضی از آن‌ها نیز در مزرعه‌های بزرگ کشت موز و نارگیل و آناناس کار می‌کنند.

۱۷. پوشش گیاهی و زندگی جانوری در جنگل‌های استوایی چگونه است؟

پوشش گیاهی این ناحیه درختان پهن برگ است و حیواناتی مانند میمون، خرس و مار در این ناحیه زندگی می‌کنند.

ایران توشه
توشه‌ای برای موفقیت

Scanned by CamScanner

۱۸. زندگی مردم در نواحی بیابانی چگونه است؟

در بیابان‌های عربستان و کشورهای همسایه‌ی آن، تعداد کمی از مردم به صورت قبیله‌ای زندگی می‌کنند. در این نواحی، آب و هوا گرم و خشک است و مردم قبیله‌ها با خانواده‌ها و دام‌هایشان به دنبال پیدا کردن چراگاه از جایی به جایی کوچ می‌کنند. این قبیله‌ها، زندگی دامپروری دارند و از دام‌ها برای تغذیه و تهیّه‌ی پوشاک و چادرهایشان استفاده می‌کنند.

۱۹. پوشش گیاهی و زندگی جانوری در نواحی بیابانی چگونه است؟

پوشش گیاهی در این ناحیه فقیر است و حیواناتی مانند شتر، موش صحرایی و انواع خزندگان در آن زندگی می‌کنند.

۲۰. کره‌ی زمین بیش از ۷ میلیارد نفر جمعیت دارد.

۲۱. پرجمعیت‌ترین قارّه‌ی جهان آسیا است.

صفحه‌ی ۶۴ کتاب درسی

فعالیّت

۱) به نقشه توجه کنید و نام قارّه‌ها را بنویسید.

آسیا آفریقا اروپا استرالیا آمریکا

۲) نام اقیانوس‌های جهان را بنویسید.

آرام هند اطلس منجمد شمالی منجمد جنوبی

۳) روی یک کره‌ی جغرافیایی

الف) کشور ایران و همسایه‌هایش را پیدا کنید و بگویید در کدام قارّه قرار دارند. قارّه‌ی آسیا

ب) از هر قارّه دو کشور نام ببرید.

قارّه‌ی آسیا: چین و ژاپن – قارّه‌ی اروپا: انگلستان و فرانسه – قارّه‌ی آفریقا: مصر و لیبی – قارّه‌ی آمریکا: کانادا و آرژانتین – قارّه‌ی استرالیا: گینه نو و نیوزیلند

ایران توشه
توشه ای برای موفقیت
Scanned by CamScanner

۴ چرا نام اقیانوس آرام دو بار روی نقشه نوشته شده است؟ آیا دو اقیانوس آرام وجود دارد؟ خیر - اقیانوس آرام با وسعت زیاد خود بین قاره‌های آمریکا و آسیا قرار گرفته و به دلیل کروی بودن زمین، وقتی نقشه‌ی سطح زمین رسم می‌شود، در دو قسمت نام اقیانوس آرام دیده می‌شود.

صفحه‌ی ۶۶ کتاب درسی

فعالیت

متن را بخوانید و کاربرگ شماره‌ی ۱۲ را انجام دهید.

کاربرگه‌ی شماره‌ی ۱۲: زندگی بر روی نواحی مختلف زمین

متن مربوط به شیوه‌های مختلف زندگی در قاره‌ی آسیا را بخوانید و جدول را کامل کنید. مقایسه کنید.

	ناحیه / کشور	آب‌وهوا	پوشش گیاهی و زندگی جانوری	تغذیه	مسکن	نوع فعالیت
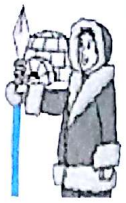	شمال سیبری	بسیار سرد	پوشش گیاهی این ناحیه درختان سوزنی برگ است و حیواناتی مانند گوزن، خرس و روباه قطبی دارد.	شکار حیوانات	در تابستان چادرهایی از پوست گوزن و در زمستان از قطعه‌های یخ و برف درست شده است.	شکار
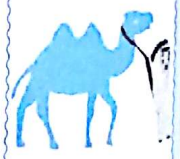	بیابان‌های عربستان	گرم و خشک	پوشش گیاهی این ناحیه فقیر است. حیواناتی مانند شتر، موش صحرایی و انواع خزندگان دارد.	استفاده از دام‌ها	چادرنشینی	دام‌پروری
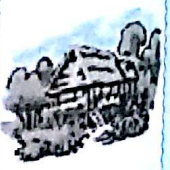	جنگل‌های اندونزی	هوا در طول سال گرم و هر روز باران می‌بارد	پوشش گیاهی آن درختان پهن برگ و حیواناتی مانند میمون، خرس و مار دارد.	میوه‌های جنگلی سبزیجات و شکار حیوانات	به صورت قبیله‌ای در جنگل‌های استوایی زندگی می‌کنند.	شکار، جمع‌آوری میوه و سبزیجات، کشت بعضی از میوه‌ها مثل موز، نارگیل و آناناس

ایران توشه
توشه ای برای موفقیت

Scanned by CamScanner

صفحه‌ی ۶۸ کتاب‌درسی

به کار بندیم

آیا سایه‌ها تغییر کرده‌اند؟ بله

تغییر فصل چه تغییری در ساعت آفتابی شما ایجاد کرده است؟ سایه‌های ایجاد شده در فصل‌های مختلف با هم متفاوت می‌باشند.

آیا این ساعت می‌تواند تمام ساعت‌های شبانه‌روز را به دقّت نشان دهد؟ چرا؟ خیر، وقتی هوا تاریک می‌شود، نمی‌توان از این ساعت استفاده کرد.

ایران توشه
توشه ای برای موفقیت

Scanned by CamScanner

۱. مهم‌ترین شهرهای مقدّس مسلمانان جهان کدام‌اند و در کدام کشور قرار دارند؟

شهر مکّه و مدینه که در کشور عربستان قرار دارند.

۲. چرا مکّه شهری مقدّس است؟

چون خانه‌ی کعبه در این شهر قرار دارد.

۳. طواف یعنی چه؟

در هنگام حج، ما خانه‌ی کعبه را طواف می‌کنیم یعنی به دور آن می‌گردیم.

۴. شبه‌جزیره به چه سرزمینی گفته می‌شود؟

به سرزمینی که از سه طرف به آب و از یک طرف به خشکی راه داشته باشد، شبه‌جزیره می‌گویند.

۵. در زمان ظهور اسلام، مهم‌ترین شهر عربستان چه شهری بود؟ چرا؟

شهر مکّه؛ زیرا این شهر بر سر راه کاروان‌های بازرگانی قرار داشت و خانه‌ی کعبه نیز در آن‌جا بود.

۶. ما چگونه و با چه وسیله‌ای می‌توانیم جهت قبله را پیدا کنیم؟

ما در هرجای ایران که باشیم، اگر جهت جنوب غربی را پیدا کنیم، رو به قبله ایستاده‌ایم. برای پیدا کردن قبله می‌توانیم از قبله‌نما استفاده کنیم.

۷. حضرت محمّد(ص) در کجا به پیامبری مبعوث شدند؟

در غار حرا در نزدیکی شهر مکّه

۸. چرا غار حرا از مکان‌های مقدّس است؟

چون پیامبر گرامی اسلام، حضرت محمّد(ص)برای راز و نیاز با خدا به این غار می‌رفتند و در همین غار هم از طرف خداوند به پیامبری مبعوث شدند.

۹. بعد از سه سال آغاز بعثت، خداوند به پیامبر(ص) چه مأموریتی دارد؟

خداوند به پیامبر مأموریت داد تا مردم را آشکارا به دین اسلام دعوت کند.

ایران توشه
توشه ای برای موفقیت
Scanned by CamScanner

صفحه‌ی ۷۴ کتاب‌درسی

فعالیّت

۱ چرا کافران از گسترش دین اسلام احساس خطر کردند؟

چون آن‌ها نمی‌خواستند با از بین رفتن بت‌پرستی مردم باهم برابر باشند، بلکه دوست داشتند با ظلم و ستم بر مردم حکومت کنند.

۲ پیامبر(ص) در برابر آزار و اذیت کافران چگونه رفتار می‌کرد؟

پیامبر با مهربانی، آن‌ها را به راه خدا و دین اسلام دعوت می‌کردند.

۳ رویدادهای زیر را به ترتیب روی خطّ زمان قرار دهید.

(هجرت گروهی از مسلمانان به حبشه) (دعوت پیامبر به اسلام به‌طور پنهانی) (بعثت پیامبر)

(دعوت پیامبر به اسلام به‌طور آشکار) (اقامت در شِعب ابی طالب)

۱	۲	۳	۴	۵
بعثت پیامبر	دعوت پیامبر به اسلام به‌طور پنهانی	دعوت پیامبر به اسلام به‌طور آشکار	هجرت گروهی از مسلمانان به حبشه	اقامت در شعب ابی‌طالب

ایران توشه
توشه ای برای موفقیت

Scanned by CamScanner

پرسش‌های متن

۱. نام قدیم شهر مدینه چه بوده است و چگونه تغییر کرده است؟

۲. وقتی پیامبر(ص) به وسیله‌ی خداوند از تصمیم قتل خود به دست کافران آگاه شدند، چه کردند؟

۳. هجرت یعنی چه؟

۴. مبدأ تاریخ مسلمانان چیست؟

۵. نخستین کار پیامبر در شهر مدینه چه بود؟

۶. در زمان پیامبر (ص) مسجد محلّ چه کارهایی بود؟

۷. «جهاد در راه خدا» به چه معنی است؟

۸. مهم‌ترین جنگ‌هایی که پیامبر در آن‌ها شرکت داشتند را نام ببرید.

۹. چگونه مکّه به‌دست مسلمانان فتح شد؟

پاسخ‌ها

نام قدیم این شهر یثرب بود، امّا زمانی که پیامبر اکرم(ص) از مکّه به مدینه هجرت کردند، نام این شهر به مدینه النّبی یا شهر پیامبر تغییر یافت.

ماجرا را با حضرت علی(ع) در میان گذاشتند و حضرت علی(ع) داوطلب شدند تا برای حفظ جان پیامبر، شب در بستر ایشان بخوابند و ایشان از مکّه بیرون بروند و به مدینه سفر کنند.

به سفر پیامبر(ص) از مکّه به مدینه هجرت می‌گویند.

سال هجرت پیامبر از مکّه به مدینه

ساختن مسجد و سپس تشکیل حکومت اسلامی

عبادت و نماز، مکانی برای آموزش و تربیت، داوری و حلّ اختلافات، مشورت و تصمیم‌گیری درباره‌ی مسائل مهم

در دین اسلام به جنگ برای حفظ دین و دفاع از مسلمانان «جهاد در راه خدا» می‌گویند.

بدر، اُحُد و خندق یا احزاب

کافران از مخالفت و جنگ با مسلمانان دست بر نمی‌داشتند. سرانجام، پیامبر با سپاهی عظیم به طرف مکّه حرکت کرد. ابوسفیان که سردسته‌ی مخالفان پیامبر در مکّه بود،

ایران توشه
توشه ای برای موفقیت

Scanned by CamScanner

۱۰. پس از فتح مکّه، حضرت محمّد(ص) چه کردند؟	با دیدن لشکر نیرومند اسلام فهمید که مقاومت بی‌نتیجه است و اعلام کرد که مسلمانان شده است. به دنبال او، مخالفان دیگر نیز تسلیم شدند و به این ترتیب، مسلمانان بدون جنگ و خون‌ریزی، شهر مکّه را فتح کردند. حضرت محمّد(ص) وارد خانه‌ی کعبه شدند، بت‌ها را شکستند و از آن‌جا بیرون ریختند و دستور دارند که بر بام کعبه اذان بگویند.
۱۱. پیامبر اسلام(ص) در چه سنّی و در کجا رحلت فرمودند؟	۶۳ سالگی در شهر مدینه
۱۲. آرامگاه پیامبر اسلام(ص) در ..... است.	مسجد النّبی

صفحه‌ی ۷۷ کتاب درسی

فعالیّت

۱) دو مسجد مهمّ مسلمانان جهان را نام ببرید. ۱- مسجدالحرام ۲- مسجدالنّبی

۳) چند ویژگی اخلاقی پیامبر (ص) را بیان کنید.

۱- خانه، غذا و لباس ایشان ساده بود.

۲- هرگز خود را برتر از دیگران نمی‌دانستند.

۳- نسبت به دوستان و مؤمنان، مهربان و نسبت به کافران و دشمنان، سرسخت بودند.

۴- کودکان را بسیار دوست داشتند.

۵- همیشه با چهره‌ی خندان و اخلاق خوش با مردم روبه‌رو می‌شدند.

ایران توشه
توشه ای برای موفقیت

Scanned by CamScanner

فعالیت

متن درس جمهوری عراق را مطالعه کنید و کاربرگه‌ی شماره‌ی (۱۳) را در کلاس انجام دهید.

کاربرگه‌ی شماره‌ی ۱۳: عراق

متن مربوط به جمهوری عراق را بخوانید و با توجّه به نقشه و متن، به‌طور گروهی به پرسش‌ها پاسخ دهید.

نقشه‌خوانی

۱- کشور عراق به کدام دریا راه دارد؟ خلیج فارس

۲- مهم‌ترین بندر عراق چه نام دارد؟ بصره

۳- جلگه‌ی پهناور عراق از آبرفت کدام رودها پدید آمده است؟ دجله و فرات

۴- دو شهر عراق را که چاه نفت دارند، نام ببرید. کرکوک و موصل

۵- شهرهای مقدّس و زیارتی عراق را نام ببرید. کربلا ، نجف، کاظمین و سامرا

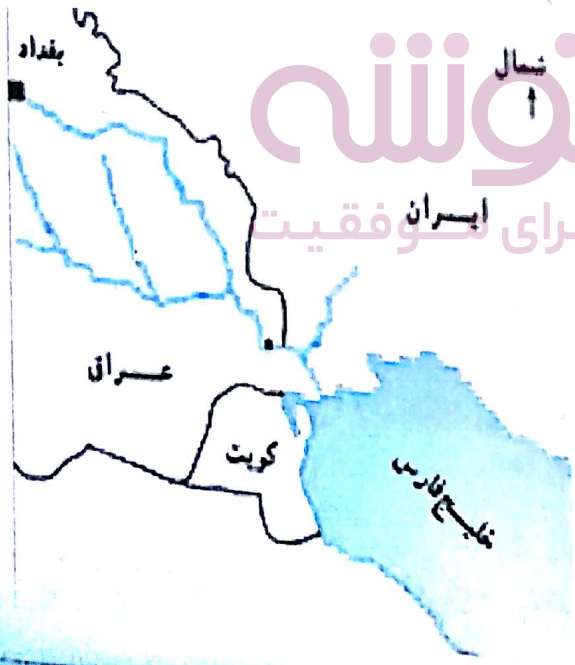

۶- با توجه به نقشه‌ی روبه‌رو، پاسخ دهید.

الف) نام رودها را بنویسید.

دجله و فرات - شط‌العرب - اروندرود - کارون

ب) کدام رود از داخل ایران به اروندرود می‌ریزد؟

کارون

مطالعات اجتماعی

ایران توشه
توشه‌ای برای موفقیت

Scanned by CamScanner

۷- ایران و عراق در صادرات کدام کالا، شبیه به‌هم هستند؟ خرما

۸- چرا کشور عراق آثار باستانی زیادی دارد؟

چون در طول هزاران سال، تمدّن‌های بسیاری مانند سومر، آکد و آشور، در سرزمین بین‌النهرین (بین دو رود دجله و فرات) در عراق به‌وجود آمدند و به‌همین دلیل، در این کشور بناها و آثار باستانی زیادی وجود دارد.

۹- چرا مردم عراق در شرایط سختی زندگی می‌کنند؟

به دلیل جنگ‌های داخلی و حضور گروه‌های خارجی در این کشور

ایران توشه
توشه ای برای موفقیت

Scanned by CamScanner

پرسش‌های متن

۱. پایتخت کشور عراق کدام شهر است؟

۲. آرامگاه مقدّس امام علی(ع) درکدام شهر عراق قرار دارد؟

۳. قبل از ورود به حرم امامان چه‌کارهایی انجام می‌دهیم؟

۴. حرم چه‌کسانی در کربلا قرار دارد؟

۵. پس از شهادت امام حسن(ع) چه کسی به امامت شیعیان رسید؟

۶. در زمان امامت امام حسین(ع) چه کسی حکومت می‌کرد؟ او چگونه مردی بود؟

۷. امام حسین(ع) و یارانش در چه تاریخی و در کجا به شهادت رسیدند؟

۸. امام حسین(ع) درباره‌ی دلیل قیام خود چه فرموده‌اند؟

۹. واقعه‌ی کربلا چه تأثیرات و نتایجی داشت؟

پاسخ‌ها

شهر بغداد

نجف

۱- غسل زیارت

۲- وضو گرفتن

حرم حضرت امام حسین(ع) و حرم حضرت ابوالفضل(ع)

برادرش امام حسین(ع)

یزید پسر معاویه که مردی فاسد و ستمگر بود

روز دهم محرّم (عاشورا) سال ۶۱ هجری در صحرای کربلا

فرموده‌اند: «من برای زنده نگه‌داشتن دین اسلام و امر به معروف و نهی از منکر قیام کرده‌ام.»

۱- خاندان بنی امیّه را رسوا کرد و ظلم و فساد آن‌ها را آشکار کرد.

۲- سرمشق خوبی برای قیام برعلیه همه‌ی ظالمان در طول تاریخ شد.

ایران توشه
توشه ای برای موفقیت

Scanned by CamScanner

کاربرگه‌ی شماره‌ی ۱۶ را انجام دهید.

کاربرگه‌ی شماره‌ی ۱۶: جنگ صفین

با توجّه به متن درس کلمات مناسب را در جای خالی بنویسید.

جنگ صفّین

سپاه امام علی (ع)	سپاه معاویه
پیروزی سپاهیان امام علی (ع) در جنگ قطعی شد.	سپاهیان معاویه قرآن‌ها را بر سر نیزه‌ها کردند، فریاد زدند که ما همه پیرو این کتابیم و نباید با هم بجنگیم و سپاه حضرت علی (ع) را فریب دادند.
برخی از سپاهیان امام علی (ع) از جنگ دست کشیدند و قرار شد نماینده‌ای از دو سپاه انتخاب کنند.	معاویه عمروعاص را که فردی فاسد و حیله‌گر بود انتخاب کرد.
برخلاف نظر امام علی (ع) ابوموسی اشعری را به نمایندگی انتخاب کردند.	عمروعاص، ابوموسی اشعری را فریب داد.
ابوموسی اشعری برکناری خلافت امام علی (ع) را اعلام کرد.	عمروعاص زیر قول خود زد و اعلام کرد که معاویه، خلیفه‌ی مسلمانان است.
گروهی به نام خوارج تشکیل شد.	
امام علی (ع) ناچار شدند با خوارج بجنگند و آن‌ها را شکست دادند.	
امام علی (ع) توسّط یکی از خوارج به شهادت رسیدند.	

ایران توشه
توشه‌ای برای موفقیت

Scanned by CamScanner

فعالیت

۱) چرا امام حسین(ع) بر علیه حکومت یزید قیام کرد؟

برای زنده نگه‌داشتن دین اسلام و امر به معروف و نهی از منکر.

۲) شما از واقعه‌ی عاشورا چه پیامی دریافت کردید، بیان کنید.

در مقابل ظلم و ستم و فساد سکوت نکنیم و امربه معروف و نهی از منکر کنیم.

۳) کاربرگه‌های شماره‌ی ۱۴ و ۱۵ را انجام دهید.

کاربرگه‌ی شماره‌ی ۱۴: خط زمان تاریخ اسلام

با توجّه به خطّ زمان، به سؤال‌های زیر پاسخ دهید.

۱- فتح مکّه چند سال پس از هجرت پیامبر (ص) از مکّه به مدینه اتّفاق افتاد؟ ۸ سال

۲- واقعه‌ی عاشورا چند سال پس از هجرت پیامبر (ص) از مکّه به مدینه اتّفاق افتاد؟ ۶۱ سال

۳- امام علی (ع) چند سال پس از رحلت پیامبر (ص) به خلافت رسیدند؟ حساب کنید. ۳۵ سال

۴-

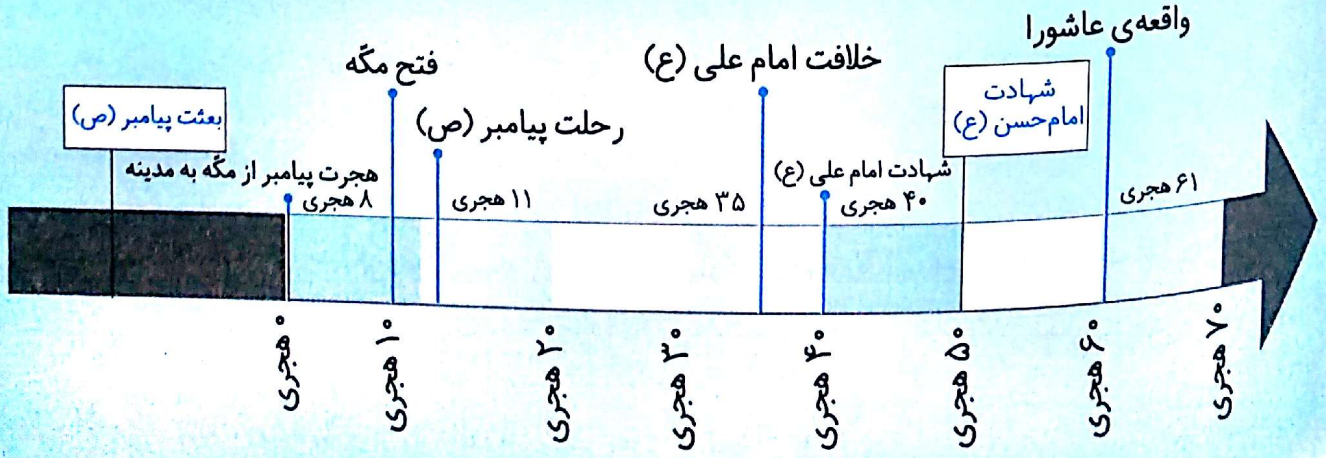

دو مورد از نوشته‌های زیر را انتخاب کنید و در جای خالی روی عبارت خطّ زمان قرار بدهید.

بعثت پیامبر (ص)	شهادت امام حسن (ع)	جنگ صفّین

مطالعات اجتماعی

ایران توشه
توشه ای برای موفقیت
Scanned by CamScanner

هر کلمه را به جمله یا عبارت مربوط به آن وصل کنید.

عمروعاص	به جای پیامبر (ص) در بستر خوابید تا ایشان را از حمله‌ی دشمنان حفظ کند.
امین	سردسته‌ی مشرکان که با پیامبر (ص) مخالفت می‌کرد.
حضرت خدیجه (س)	فردی حیله‌گر که در جنگ صفین میان سپاهیان امام علی (ع) تفرقه انداخت.
امام علی (ع)	لقب حضرت محمّد (ص) در کودکی و نوجوانی
معاویه	حکومت بنی‌امیّه را تأسیس کرد.
حضرت ابوالفضل (ع)	برادر امام حسین (ع) که در واقعه‌ی عاشورا به یاری ایشان شتافت.
امام حسن (ع)	اوّلین زنی که دعوت پیام اسلام (ص) را پذیرفت و مسلمان شد.
حضرت فاطمه (س)	
ابوسفیان	

ایران توشه
توشه‌ای برای موفقیت

Scanned by CamScanner

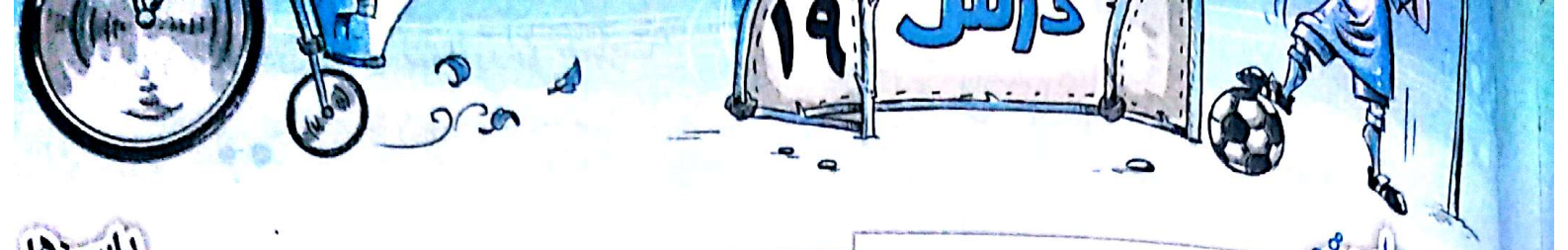

پرسش‌های متن

۱. چرا قیام‌های زیادی علیه بنی‌امیّه صورت گرفت؟

۲. کدام خاندان از گروه‌های ناراضی خلفای بنی‌امیّه بودند؟

۳. خاندان بنی عبّاس چگونه توانستند در میان ایرانیان طرف‌دارانی پیدا کنند؟

۴. ابومسلم خراسانی که بود و چه کرد؟

۵. چرا بنی‌عبّاس اغلب وزیران خود را از میان ایرانیان انتخاب می‌کردند؟

۶. حکومت‌های ایرانی در دوره‌ی خلافت عبّاسیان را نام ببرید.

پاسخ‌ها

۱) خلفای بنی امیّه قوانین و عدالت اسلامی را رعایت نمی‌کردند.

۲) امامان را به شهادت می‌رساندند.

۳) نژاد عرب را برتر از بقیه‌ی نژادها می دانستند.

خاندان بنی‌عبّاس

بنی‌عبّاس با تبلیغات زیاد طرف‌دارانی در میان ایرانیان پیدا کرده بودند. آن‌ها می‌گفتند که می‌خواهند با ظلم و ستم مبارزه کنند و انتقام خون امام‌حسین(ع) و یارانش را بگیرند.

یکی از ایرانیانی بود که فرماندهی گروه‌های ناراضی را به‌عهده داشت و در چند جنگ، سپاهیان بنی‌امیّه را شکست داد و به‌این ترتیب خاندان بنی‌عبّاس به حکومت رسیدند.

چون شیوه‌ی درست کشورداری را نمی‌دانستند به همین دلیل وزیران خود را از میان ایرانیان انتخاب می‌کردند تا بتوانند بر قلمرو پهناورشان حکومت کنند.

۱- طاهریان؛ ۲- صفّاریان؛ ۳- سامانیان؛ ۴- آل بویه؛ ۵- علویان

ایران توشه
توشه ای برای موفقیت
Scanned by CamScanner

۷. کدام حکومت‌های ایرانی به عمران و آبادانی، علاقه‌ی زیادی داشتند و از کشاورزان حمایت می‌کردند؟ — فرمانروایان آل بویه و طاهریان

۸. ..... دشمن خلیفه‌ی عبّاسی بودند. — آل‌بویه

۹. ..... و ..... پیرو مذهب شیعه بودند. — علویان - آل بویه

۱۰. برخی از حکومت‌های ایرانی مانند ..... و ..... به زبان فارسی اهمیّت زیادی می‌دادند. — سامانیان - صفّاریان

۱۱. ..... بیمارستان مهمّی در بغداد تأسیس کردند و به آموزش علم طب پرداختند. — فرمانروایان آل‌بویه

۱۲. ابوعلی سینا دانشمند بزرگ ایرانی، وزیر یکی از شاهزادگان ..... بود. — آل بویه

۱۳. در زمان ..... مراکز علمی شیعه گسترش یافت. — آل بویه

۱۴. با ورود عرب‌های مسلمان به ایران، حکومت ..... منقرض شد. — ساسانیان

۱۵. مرکز اصلی حکومت بنی عبّاس در ..... بود. — بغداد

۱۶. رودکی شاعر معروف دوره‌ی ..... بود. — سامانیان

ایران توشه
توشه ای برای موفقیت

Scanned by CamScanner

صفحه‌ی ۹۱ کتاب درسی

فعالیت

۱ چرا ایرانیان بنی عبّاس را به قدرت رساندند؟ چرا مردم از حکومت بنی عبّاس ناراضی شدند؟

چون آن‌ها می‌گفتند که می‌خواهند با ظلم و ستم مبارزه کنند و انتقام خون امام حسین(ع) و یارانش را بگیرند.

امّا پس از مدّتی، خاندان بنی عبّاس هم ستمگری را آغاز کردند و به دستورات اسلام توجّهی نداشتند. در این دوره نیز امامان شیعه و پیروان آن‌ها را مورد اذیت و آزار قرار دادند.

۲ چرا هنر و زبان فارسی در دوره‌ی حکومت‌های ایرانی رونق پیدا کرد؟

زیرا برخی از حکومت‌های ایرانی مانند سامانیان و صفّاریان، به زبان فارسی اهمیّت زیادی می‌دادند و شاعران و نویسندگان را تشویق می‌کردند.

ایران توشه
توشه ای برای موفقیت

Scanned by CamScanner

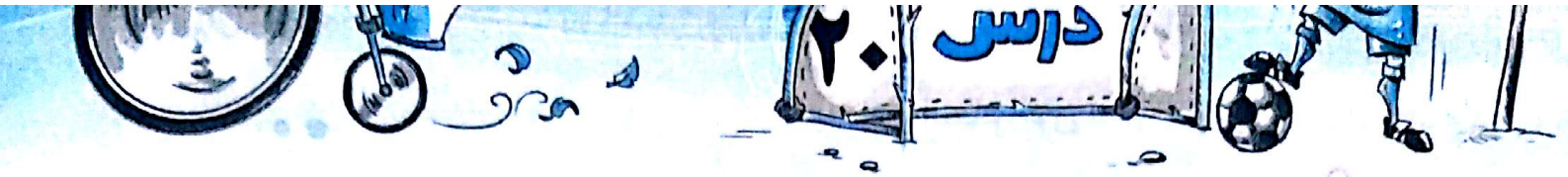

پرسش‌های متن	پاسخ‌ها
۱. ترکان در کدام قسمت ایرانی زندگی می‌کردند؟ کار اصلی‌شان چه بود؟	ترکان مردمی بودند که در نواحی شمال شرقی ایران زندگی می‌کردند. آن‌ها زندگی قبیله‌ای داشتند و کار اصلی‌شان، دامداری بود.
۲. ترکان کدام سلسله‌ها را تشکیل دادند؟ آن‌ها را نام ببرید.	غزنویان، سلجوقیان و خوارزمشاهیان
۳. یکی از کارهای مهمّ سلطان محمود غزنوی چه بود؟	لشکرکشی به هند بود. او چند بار به آن سرزمین لشکر کشید، در آنجا بت‌خانه‌ها را خراب کرد و گنج‌های فراوانی را به غارت برد و بعد به ایران بازگشت.
۴. در زمان سلطان ملکشاه سلجوقی، قلمرو سلجوقیان تا کجا گسترش یافت؟	از شرق تا نزدیکی چین و از غرب تا دریای مدیترانه
۵. چرا حاکمان ترک‌تبار وزیران ایرانی را برای اداره‌ی کشور خود انتخاب می‌کردند؟	چون آن‌ها از اقوام بیابان‌گرد بودند و از کشورداری اطّلاع چندانی نداشتند و می‌دانستند که برای اداره‌ی سرزمین پهناور ایران و جمعیت زیاد آن، باید از افرادی آشنا با کشورداری استفاده کنند. به‌همین دلیل، آن‌ها وزیران باهوش و خردمند ایرانی را انتخاب می‌کردند.
۶. مدارس نظامیه در کدام دوره و به‌دستور چه کسی ساخته شد؟	در دوره‌ی سلجوقیان به‌دستور خواجه نظام‌الملک

ایران توشه
توشه ای برای موفقیت

Scanned by CamScanner

۷. حکومت خوارزمشاهیان چگونه تشکیل شد؟

پس از مرگ سلطان ملکشاه سلجوقی، بین جانشینان او اختلاف افتاد و حکومت سلجوقی، ضعیف شد. سرانجام یکی از فرمانروایان منطقه‌ی خوارزم، آخرین سلطان سلجوقی را شکست داد و حکومت خوارزمشاهیان را تشکیل داد.

۸. در زمان سلطان محمّد خوارزمشاه قلمرو ایران چه تغییری کرد؟

قلمرو ایران از سمت شرق گسترش یافت و کشور ما با مغول‌ها همسایه شد.

۹. در زمان حکومت‌های ترکان شغل بیش‌تر مردم چه بود؟

کشاورزی و دام‌پروری

۱۰. در دوره‌ی سلسله‌های ترک چه شغل‌هایی در شهرهای بزرگ ایران رواج داشت؟

سفالگری، آهنگری، بافندگی، تجارت و بازرگانی با سرزمین‌های دیگر

۱۱. مشهورترین فرمانروای غزنوی، _____ بود.

سلطان محمود غزنوی

۱۲. پس از سلطان محمود، پسرش _____ به حکومت رسید.

سلطان مسعود

۱۳. پایتخت سلطان ملکشاه ، شهر _____ بود.

اصفهان

۱۴. خواجه نظام‌الملک یکی از وزیران مشهور _____ بود.

سلجوقیان

۱۵. خواجه نظام الملک توسی به فرمان _____ به قتل رسید.

سلطان سلجوقی

۱۶. از جمله شاعران ایرانی معروف دوره‌ی غزنویان، _____ است که اثر معروف او _____ نام دارد.

ابوالقاسم فردوسی

شاهنامه

۱۷. حکومت خوارزمشاهیان با _____ به ایران برچیده شد.

حمله‌ی مغول

ایران توشه
توشه ای برای موفقیت

Scanned by CamScanner

صفحه‌ی ۹۵ کتاب‌درسی

فعالیّت

۱ باتوجّه به خطّ زمان، سه حکومت ترک‌تبار را نام ببرید و بگویید دوره‌ی حکومت کدام‌یک طولانی‌تر بوده است. ۱- غزنویان ۲- سلجوقیان ۳- خوارزمشاهیان؛ دوره‌ی حکومت غزنویان طولانی‌تر بوده است.

۲ چگونه برخی از ترکان در ایران به قدرت رسیدند و حکومت تشکیل دادند؟

با استفاده از استعدادها و توانایی‌های خود به دربار پادشاهان نفوذ کردند و به مقامات مهمّی چون فرماندهی سپاه رسیدند. آن‌ها پس از مدّتی موفّق شدند سلسله‌های غزنویان، سلجوقیان و خوارزمشاهیان را تشکیل دهند.

۳ نقشه‌ی قلمرو سلسله‌های غزنویان، سلجوقیان و خوارزمشاهیان را مقایسه کنید. وسعت قلمرو کدام‌یک بیش‌تر بوده است؟ سلجوقیان

۴ متن درس را مطالعه کنید؛ کدام‌یک از سه حکومت غزنویان، سلجوقیان و خوارزمشاهیان، اهمیّت بیش‌تری دارند؟ چرا؟

سلجوقیان؛ چون حاکمان این دوره برای اداره‌ی کشور از وزیران باهوش و خردمند ایرانی استفاده کردند. زبان و ادب فارسی در این دوره مورد توجّه قرار گرفت. مدارس نظامیه و هم‌چنین مساجد، برج‌ها، مناره‌ها و کاروان‌سراهای باشکوهی در این دوره بنا شدند.

۵ در زمان حکومت سلسله‌های ترک‌تبار، ایرانیان چه نقشی در اداره‌ی امور کشور داشتند؟ چرا؟

برای اداره‌ی سرزمین پهناور ایران و جمعیت زیاد آن، از وزیران ایرانی استفاده می‌کردند چون حاکمان ترک‌تبار از کشورداری اطّلاع چندانی نداشتند و وزیران باهوش و خردمند ایرانی را برای اداره‌ی کشور انتخاب می‌کردند.

انبار توشه
توشه ای برای موفقیت

Scanned by CamScanner

پرسش‌های متن

۱. سرزمین مغولستان در زمان خوارزمشاهیان در کجا قرار داشت؟

۲. مغولستان چگونه سرزمینی بود؟ مردم آن چگونه زندگی می‌کردند؟

۳. در زمان سلطان محمّد خوارزمشاه، چه کسی حاکم مغولستان بود؟

۴. چنگیزخان چگونه مردی بود؟

۵. چنگیزخان ابتدا به کدام کشور حمله کرد و چه کرد؟

۶. چرا چنگیزخان به ایران حمله کرد؟ توضیح دهید.

پاسخ‌ها

در شرق ایران و شمال چین سرزمین مغولستان وجود داشت.

سرزمینی با آب‌وهوای سرد و خشک بود و قبایل مغول با کمبود غذا روبه‌رو بودند. آن‌ها قبایل بیابان‌گرد بودند و زندگی خود را بیش‌تر از راه غارت کاروان‌ها یا هجوم به سرزمین‌های دیگر می‌گذراندند.

چنگیزخان

مردی بسیار بی‌رحم و خشن

او ابتدا به چین حمله کرد، اموال مردم را غارت کرد و ساکنان شهرها را کشت.

چنگیزخان چند نفر بازرگان را برای تجارت به ایران فرستاد، وقتی بازرگانان به شهر اُترا رسیدند، غایرخان، حاکم آن شهر، آن‌ها را دستگیر کرد و به سلطان محمّد خوارزمشاه خبر داد که این افراد برای جاسوسی آمده‌اند و بهتر است کشته شوند. سلطان محمّد نیز سخنان حاکم را پذیرفت و حاکم شهر پس از کشتن بازرگانان، اموال آنان را تصاحب کرد. چنگیزخان پس از شنیدن این خبر خواست که غایر خان را به او تحویل دهند، امّا سلطان محمّد از این کار خودداری کرد و چنگیزخان به این بهانه به ایران حمله کرد.

ایران توشه
توشه ای برای موفقیت

Scanned by CamScanner

۷. هنگام حمله‌ی مغولان به ایران، سلطان محمّد خوارزمشاهی چه کرد؟

سلطان محمّد به‌جای ایستادگی در برابر دشمن، پا به فرار گذاشت. به این‌ترتیب مغول‌ها وارد ایران شدند.

۸. هلاکوخان چگونه حکومت عبّاسیان را برانداخت؟

بعد از حمله به ایران، به بغداد نیز لشکر کشید و آخرین خلیفه‌ی عبّاسی را به قتل رساند و به این ترتیب، حکومت عبّاسیان را برانداخت.

۹. تیمور که بود و چه کرد؟

تیمور از فرماندهان بی‌رحم مغول بود که حدود ۱۶۰ سال پس از حمله‌ی چنگیز، توانست به‌تدریج بر ماوراءالنّهر حاکم شود. او ادّعا می‌کرد که از بستگان چنگیز است.

۱۰. در پی حمله‌ی تیمور و سپاهیانش به ایران، چه اتّفاقی افتاد؟

حکومت‌های محلّی ایران از بین رفتند و دوباره بیش‌تر شهرها و روستاهای کشور ما ویران شدند. تیمور چندبار به ایران هجوم آورد و سراسر ایران و کشورهای اطراف را تخریب کرد.

۱۱. حاکم شهر اُترا در زمان حکومت سلطان محمّد خوارزمشاه ..... بود.

غایرخان

۱۲. چهل سال بعد از حمله‌ی چنگیز، ..... نوه‌ی چنگیز به ایران حمله کرد.

هلاکوخان

۱۳. از جمله کسانی که در مقابل مغول‌ها ایستادگی کرد، ..... ، پسر ..... بود.

سلطان جلال الدّین خوارزمشاه - سلطان محمّد

۱۴. هلاکوخان پس از فتح ایران، ..... را پایتخت خود قرار داد و حکومتی را تأسیس کرد که به حکومت ..... شهرت یافت.

مراغه

ایلخانان

ایران توشه
توشه ای برای موفقیت

Scanned by CamScanner

صفحه‌ی ۹۸ کتاب درسی

فعالیت

۱ چرا مغول‌ها به ایران حمله کردند؟ چند دلیل بیاورید.

چون مغول‌ها مردمی بیابان‌گرد بودند و قبایل آن‌ها با کمبود غذا روبه‌رو بودند.

مغول‌ها بیش‌تر از راه غارت کاروان‌ها یا هجوم به سرزمین‌های دیگر زندگی خود را می‌گذراندند.

چنگیزخان به بهانه‌ی کشته شدن بازرگانان خود توسّط غایرخان به ایران حمله کرد.

مغول‌ها به دنبال کشورگشایی برای خود بودند.

۲ به نظر شما، اگر ماجرای شهر اُترار رخ نمی‌داد، باز هم مغول‌ها به ایران حمله می‌کردند؟ چرا؟ بله، چون آن‌ها مردمی بیان‌گرد بودند که به دنبال کشورگشایی بودند و از راه غارت کاروان‌ها و حمله به سرزمین‌های دیگر زندگی خود را می‌گذراندند.

۳ حمله‌های چنگیز و تیمور چه پیامدهایی (نتایجی) برای ایران داشت؟ توضیح دهید.

بسیاری از مردم به قتل رسیدند و اموال آن‌ها غارت شد.

بسیاری از کتاب‌خانه‌ها و آثار هنری از بین رفتند.

حکومت‌های محلّی ایران از بین رفتند.

بیش‌تر شهرها و روستاهای ایران ویران شدند.

ایران توشه
توشه ای برای موفقیت

Scanned by CamScanner

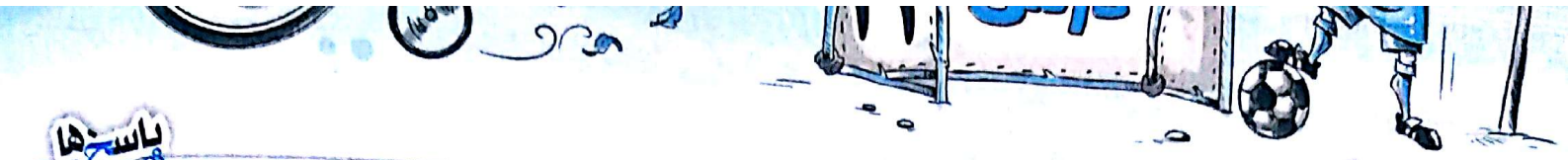

پرسش‌های متن

۱. جانشینان چنگیز، هلاکو و تیمور چه کردند؟

۲. وزیران ایرانی با مغولان چگونه رفتار می‌کردند؟

۳. وزیر دانشمند دوره‌ی ایلخانان که بود و چه کرد؟

۴. خواجه نصیرالدین که بود و چه کرد؟

۵. در زمان جانشینان چنگیز، هلاکو و تیمور مردم ایران چه کردند؟

پاسخ‌ها

آن‌ها پس از آشنایی با مردم ایران، تحت تأثیر عقاید و آداب و رسوم ایرانیان قرار گرفتند و به تدریج به دین اسلام روی آوردند و مسلمان شدند و همچنین سعی کردند از خشونت و ویرانگری پدرانشان فاصله بگیرند و عمران و آبادی در ایران را تشویق کنند.

آن‌ها سعی می‌کردند مغولان را راهنمایی و هدایت کنند و راه و رسم کشورداری را به آن‌ها بیاموزند.

خواجه رشیدالدین فضل‌الله همدانی بود که چندین کتاب علمی نوشت و به دستور او بناهای زیادی چون مسجد، مدرسه و بیمارستان ساخته شد.

از مشاوران هلاکو بود که سعی می‌کرد عادت‌های زشت مغول‌ها از جمله وحشی‌گری‌هایشان را تغییر دهد. او ریاضی‌دان و ستاره‌شناس بزرگی بود و به همّت او رصدخانه‌ی مراغه تأسیس شد.

مردم ایران به تدریج، ویرانه‌ها را به شهرهای آباد و پررونق تبدیل کردند و شهرنشینی را در ایران گسترش دادند و در این شهرها بناهای متعدّد چون مساجد، کاروان‌سراها، حمام‌ها، برج‌ها و ... ساخته شد.

ایران توشه
توشه ای برای موفقیت

Scanned by CamScanner

۶. شاهرخ که بود و چه کرد؟

شاهرخ پسر تیمور بود که بر خلاف پدر خود مردی نیکوکار بود و سعی می‌کرد هر جا را که پدرش ویران کرده، آباد کند. او دستور داد مدارس و کتابخانه‌های متعددی در ایران بسازند.

۷. مسجد گوهرشاد در کجا و به همت چه کسی ساخته شد؟

در مشهد و به همّت گوهرشاد، همسر شاهرخ

۸. چند نمونه از شاعران بزرگ ایرانی را که در دوره‌های مغول و تیموری زندگی می‌کردند، نام ببرید.

عطّار نیشابوری، مولوی، سعدی و حافظ

۹. خواجه رشیدالدین فضل‌الله همدانی از وزیران دانشمند دوره‌ی ..... بود.

ایلخانان

ایران توشه

فعالیّت صفحه‌ی ۱۰۱ کتاب درسی

مطالعات اجتماعی

۱ ایرانیان چه تأثیراتی بر جانشینان چنگیز و تیمور گذاشتند؟ توضیح دهید.

سعی می‌کردند مغولان را راهنمایی و هدایت کنند و راه و رسم کشورداری را به آن‌ها بیاموزند.

۲ به تصویر سکه‌های دوره‌ی ایلخانان در صفحه‌ی ۱۰۰ توجّه کنید. کلمه‌های «الله و محمّد» که روی این سکه‌ها نقش بسته است، نشان‌دهنده‌ی چیست؟

نشان‌دهنده‌ی این است که مغولان به دین اسلام روی آورده و مسلمان شده‌اند.

Scanned by CamScanner

ایران توشه

- دانلود نمونه سوالات امتحانی
- دانلود گام به گام
- دانلود آزمون گاج و قلم چی و سنجش
- دانلود فیلم و مقاله انگیزشی
- کنکور و مشاوره

IranTooshe.Ir

@irantooshe

IranTooshe